Billedaddition

Navn: _____ Dato: _____

Tæl begge grupper. Skriv hvor mange i alt.

1

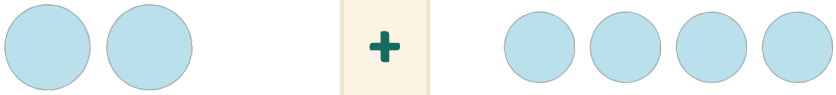

+ = ☐

2

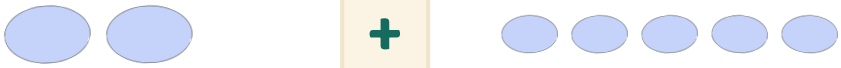

+ = ☐

3

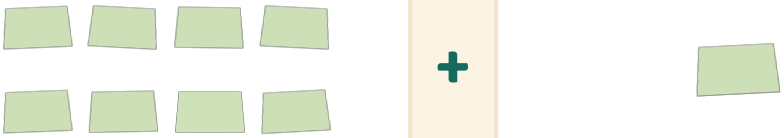

+ = ☐

4

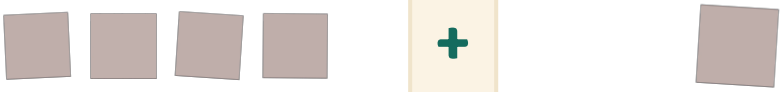

+ = ☐