# Hvor lang tid gik?

Navn: _____ Dato: _____

Sammenlign de to ure. Skriv hvor mange timer der gik.

1

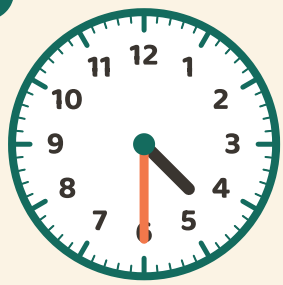

→

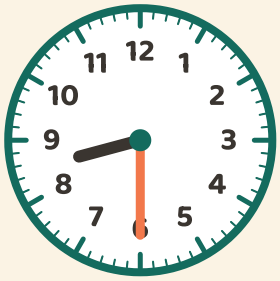

2

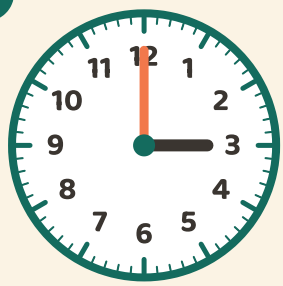

→

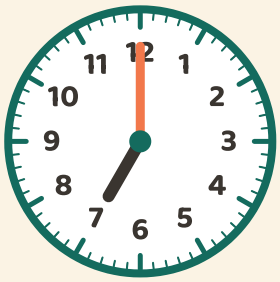

3

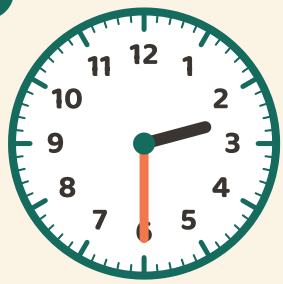

→

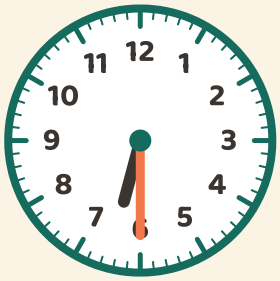

4

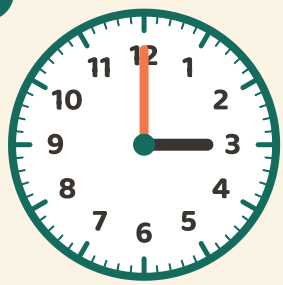

→

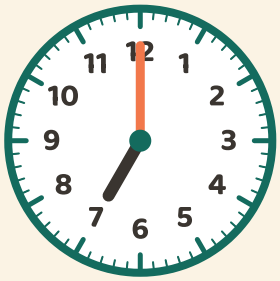