Skattejagt

Følg sporene og find skatten!

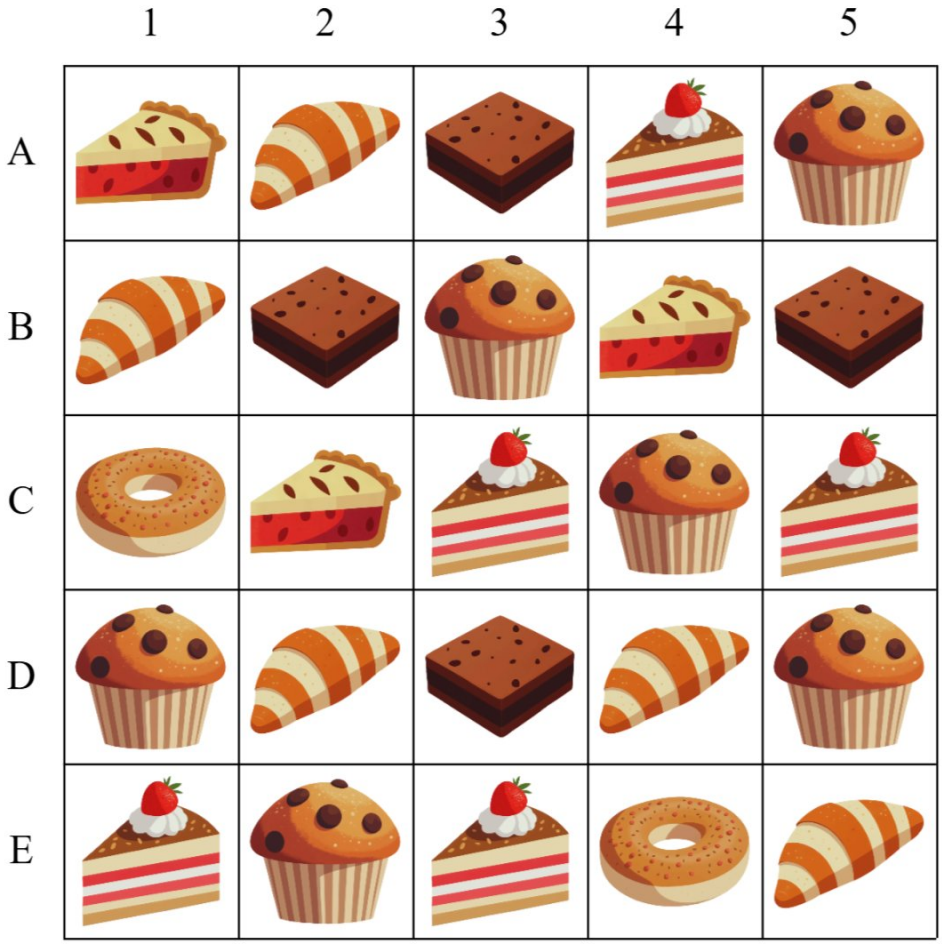

Start ved E3.
Flyt op 3 felter.
Flyt til højre 1 felt.
Flyt op 1 felt.
Flyt ned 2 felter Hvor er skatten?

Made with LessonCraftStudio.com