Skattejagt

Følg sporene og find skatten!

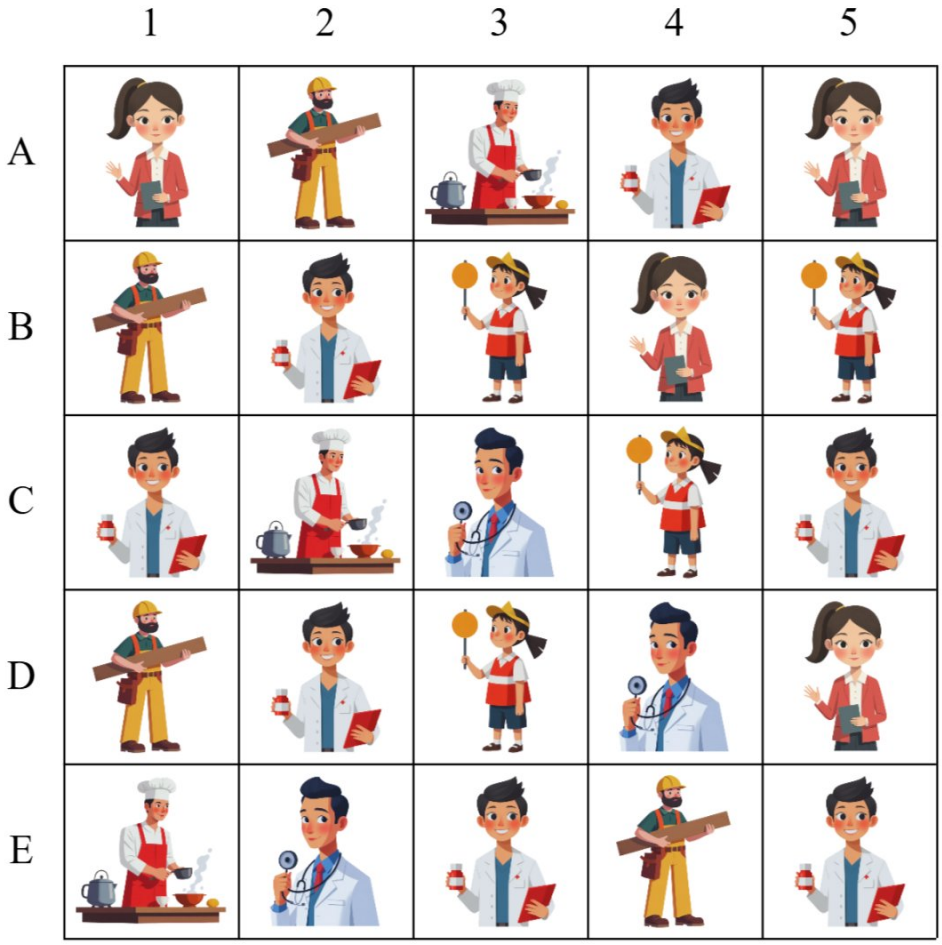

Start ved A4.
Flyt ned 3 felter.
Flyt op 2 felter.
Flyt til venstre 3 felter.
Flyt til højre 2 felter Hvor er skatten?

Made with LessonCraftStudio.com