Skattejagt

Følg sporene og find skatten!

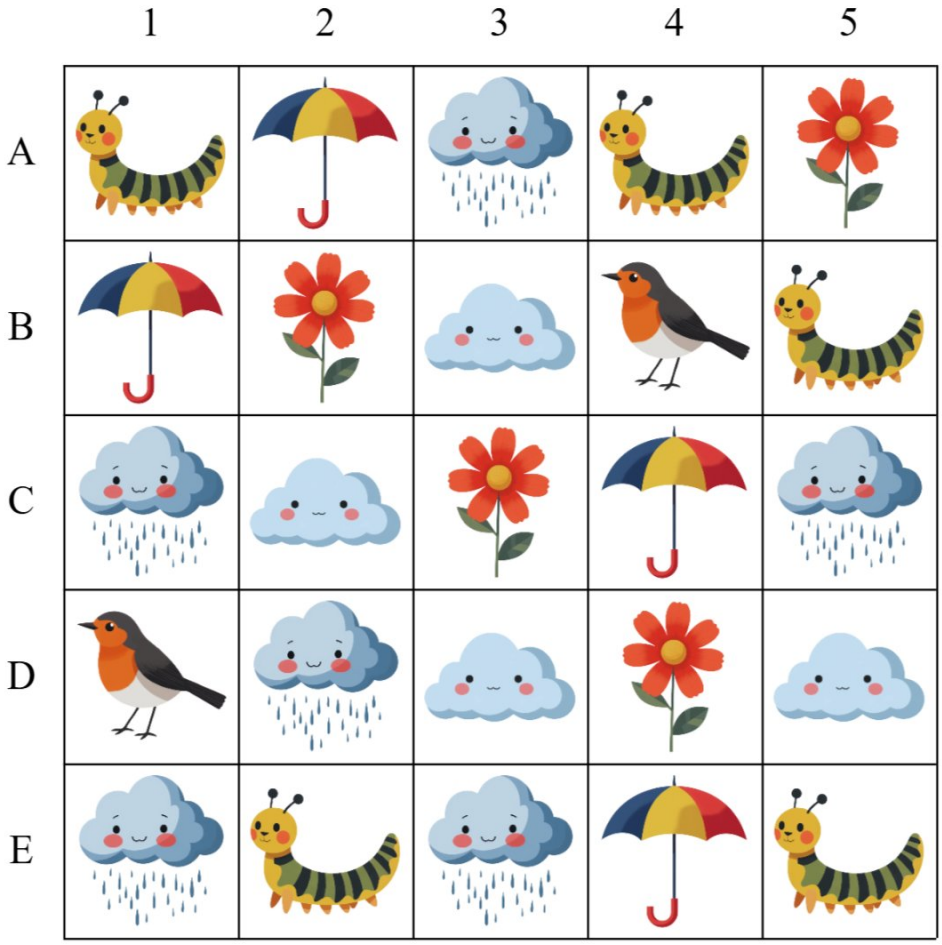

Start ved C2.
Flyt til venstre 1 felt.
Flyt ned 2 felter.
Flyt op 3 felter.
Flyt til højre 3 felter Hvor er skatten?

Made with LessonCraftStudio.com