Skattejagt

Følg sporene og find skatten!

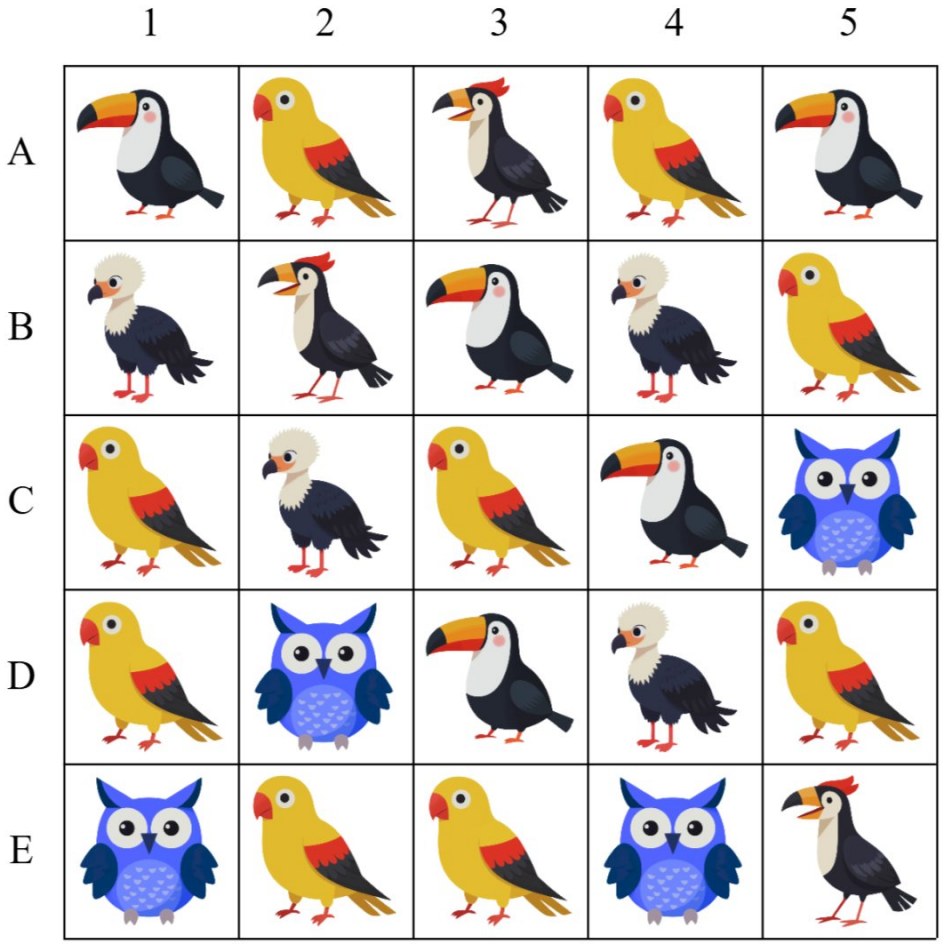

Start ved C4.
Flyt til venstre 1 felt.
Flyt til højre 2 felter.
Flyt op 1 felt.
Flyt op 1 felt Hvor er skatten?

Made with LessonCraftStudio.com