Skattejagt

Følg sporene og find skatten!

Start ved E2.
Flyt op 2 felter.
Flyt til højre 2 felter.
Flyt til venstre 3 felter.
Flyt ned 2 felter Hvor er skatten?

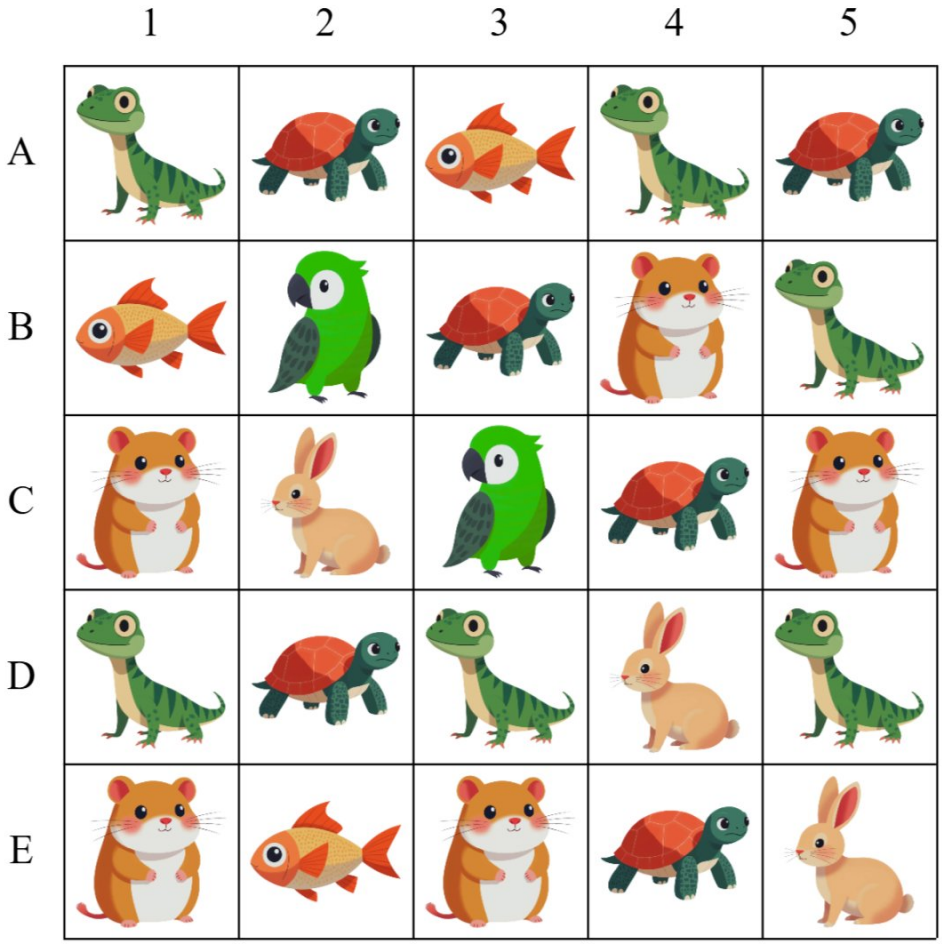

Made with LessonCraftStudio.com