Skattejagt

Følg sporene og find skatten!

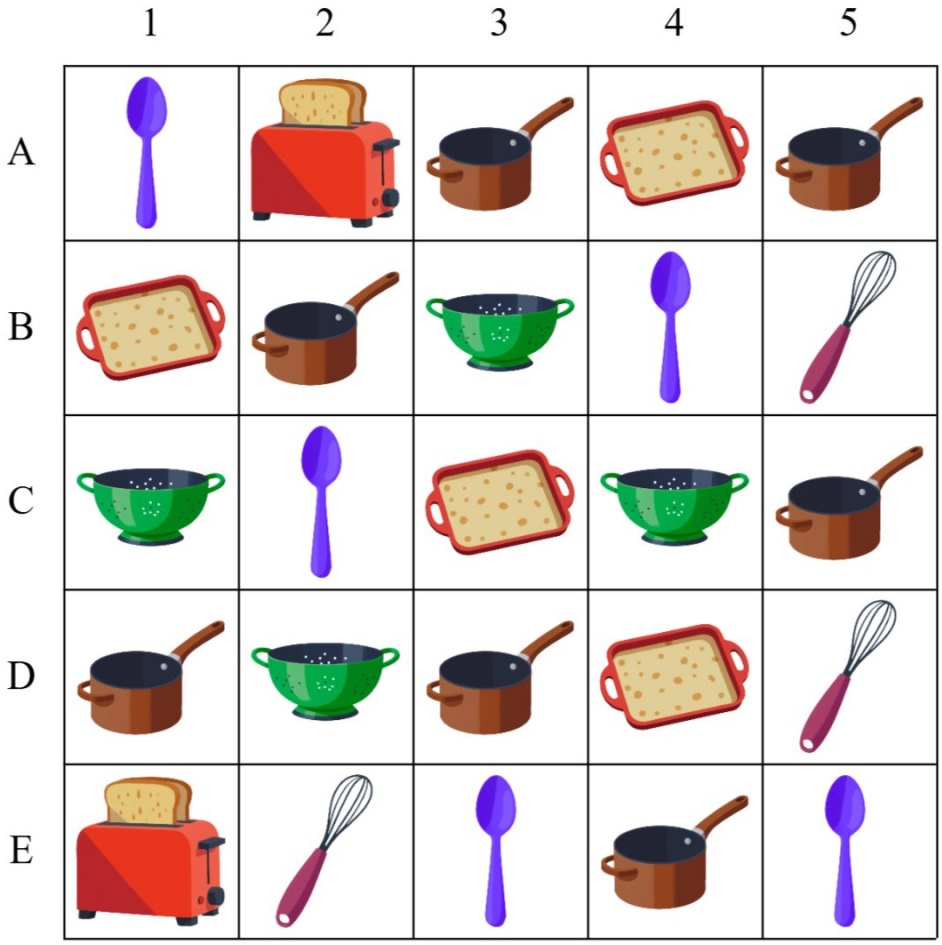

Start ved E1.
Flyt op 1 felt.
Flyt til højre 3 felter.
Flyt til højre 1 felt.
Flyt til venstre 2 felter Hvor er skatten?

Made with LessonCraftStudio.com