Skattejagt

Følg sporene og find skatten!

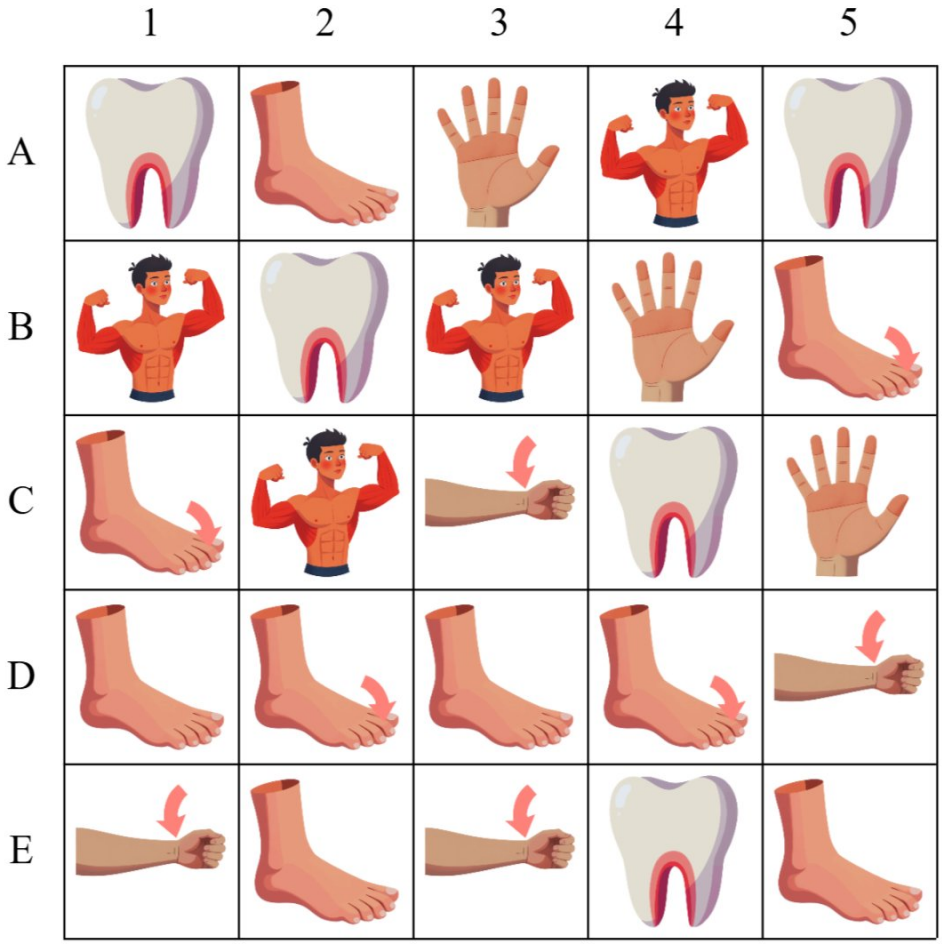

Start ved E3.
Flyt til venstre 1 felt.
Flyt op 2 felter.
Flyt til venstre 1 felt.
Flyt ned 2 felter Hvor er skatten?

Made with LessonCraftStudio.com