Skattejagt

Følg sporene og find skatten!

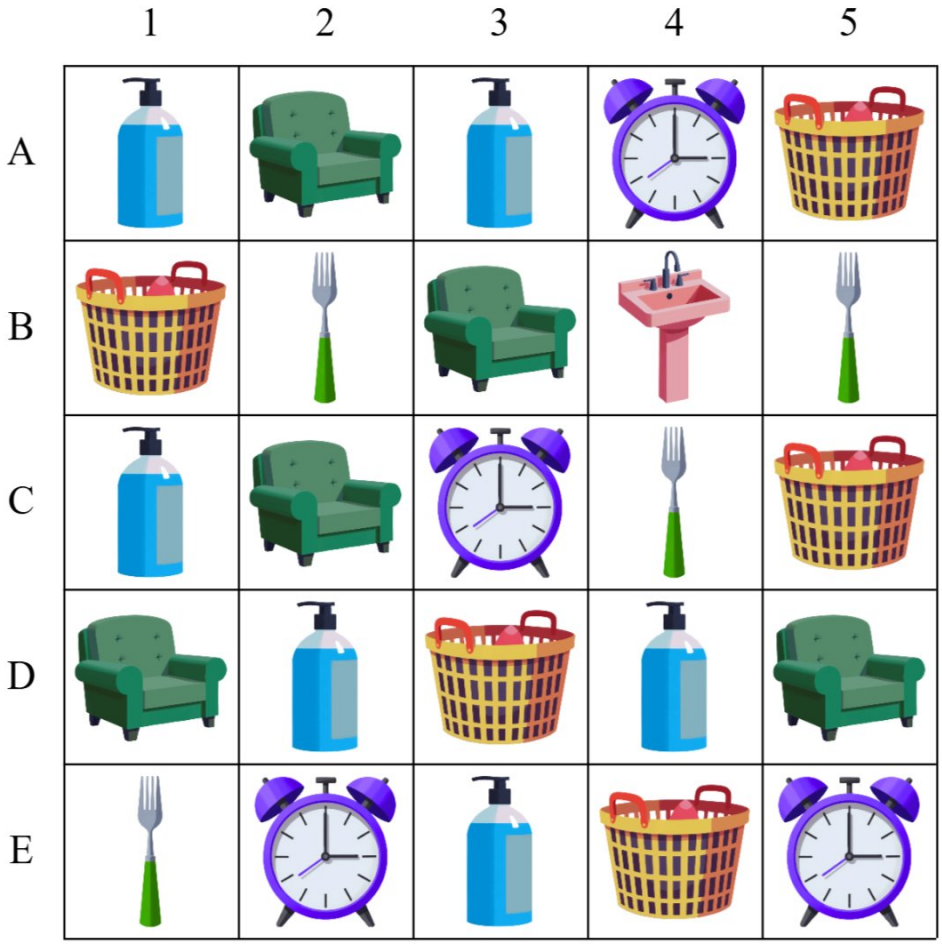

Start ved C2.
Flyt til venstre 1 felt.
Flyt til højre 1 felt.
Flyt ned 1 felt.
Flyt ned 1 felt Hvor er skatten?

Made with LessonCraftStudio.com