Skattejagt

Følg sporene og find skatten!

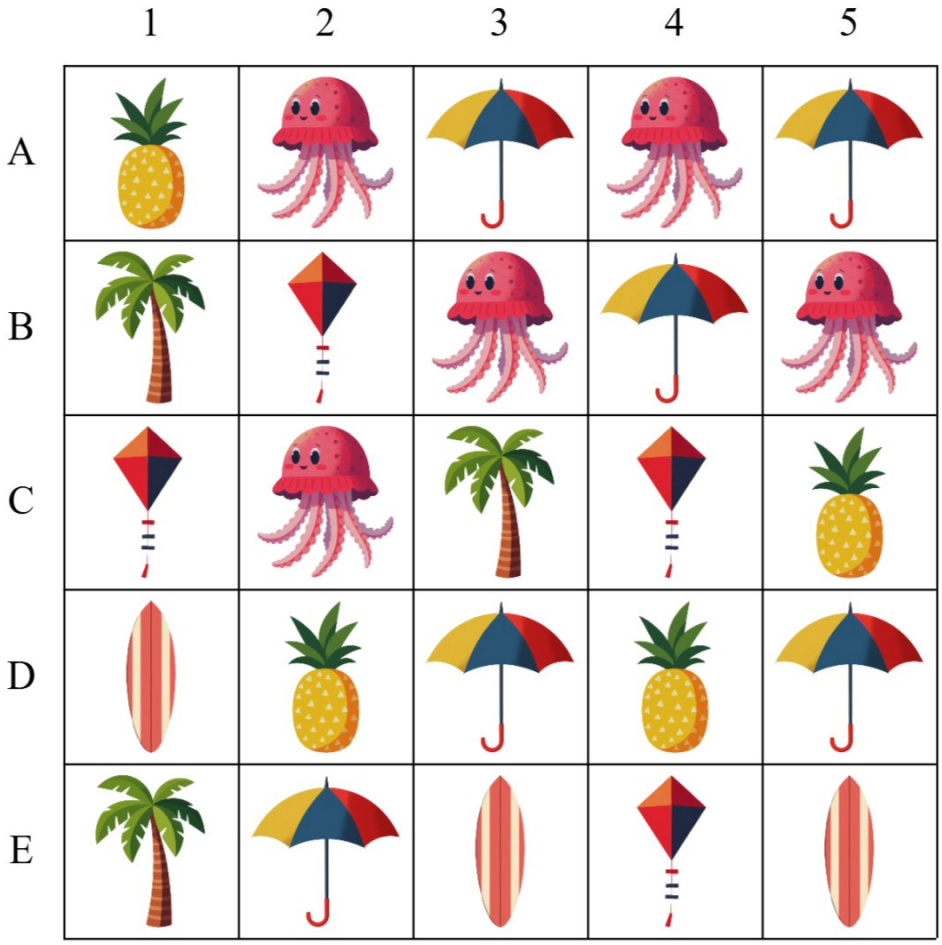

Start ved A3.
Flyt til venstre 2 felter.
Flyt ned 3 felter.
Flyt op 3 felter.
Flyt til højre 1 felt Hvor er skatten?

Made with LessonCraftStudio.com