Skattejagt

Følg sporene og find skatten!

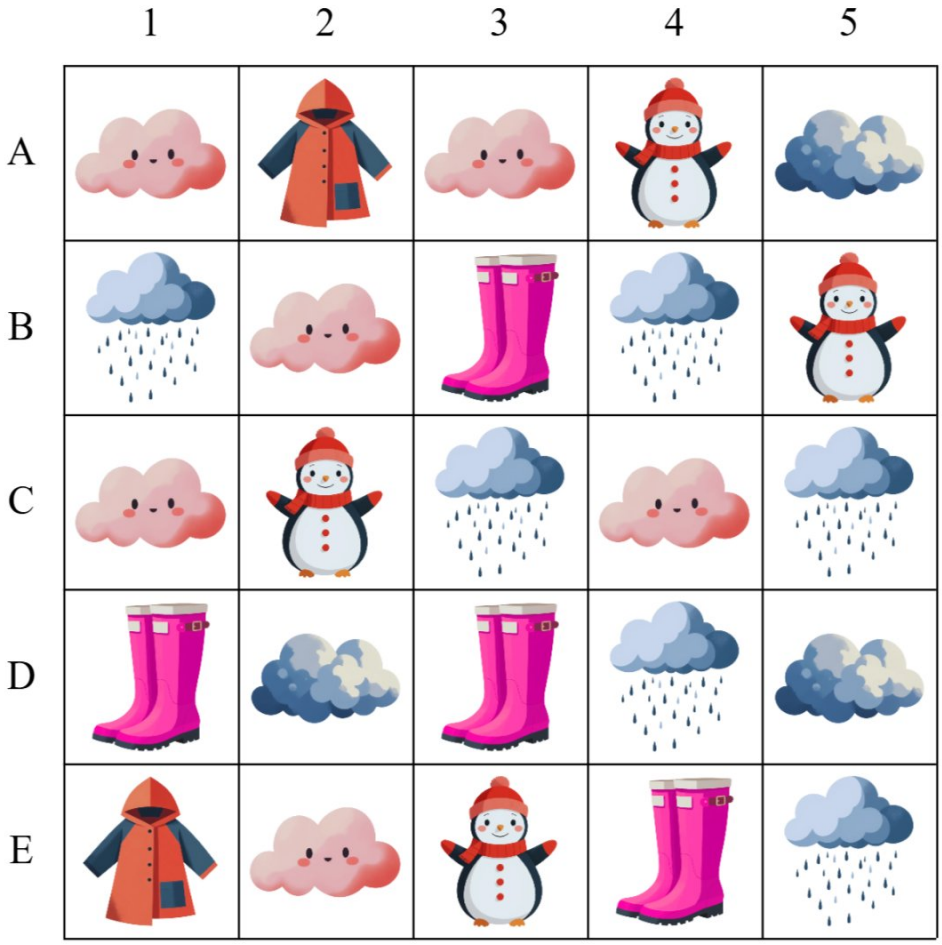

Start ved D3.
Flyt ned 1 felt.
Flyt op 3 felter.
Flyt ned 1 felt.
Flyt op 1 felt Hvor er skatten?

Made with LessonCraftStudio.com