Skattejagt

Følg sporene og find skatten!

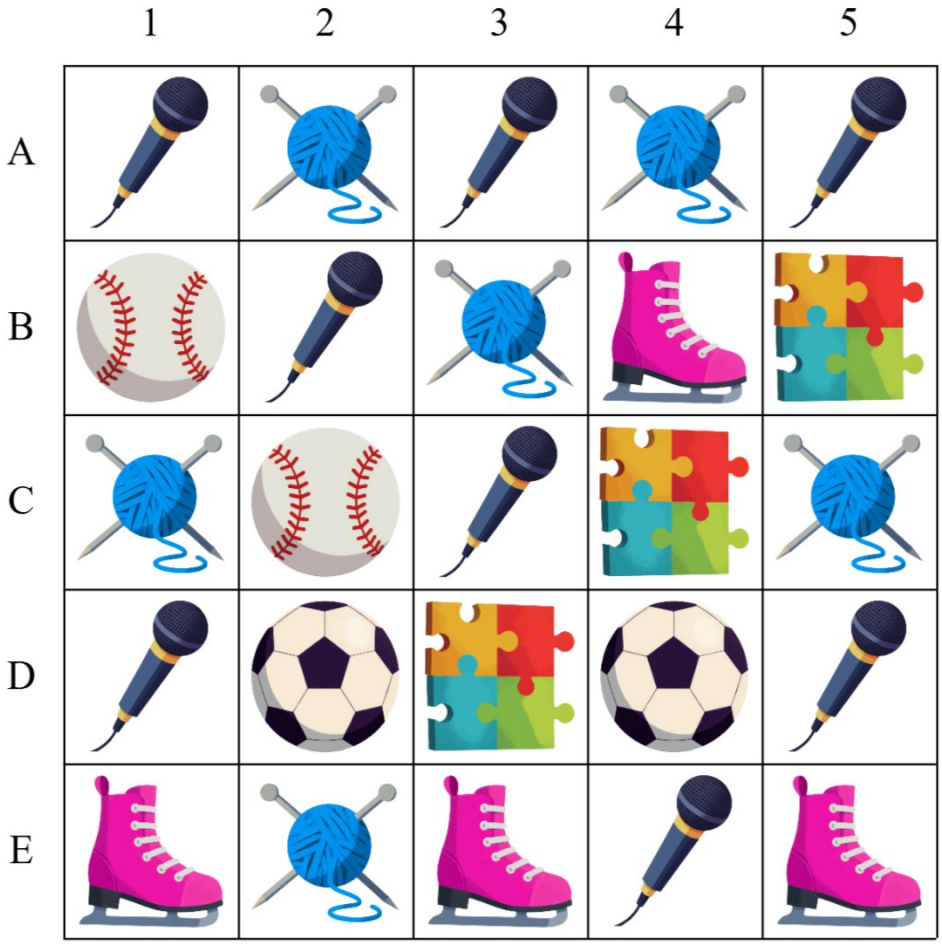

Start ved D2.
Flyt nordpå 3 felter.
Flyt sydpå 3 felter.
Flyt sydpå 1 felt.
Flyt nordpå 3 felter Hvor er skatten?

Made with LessonCraftStudio.com