# Skattejagt

## Følg sporene og find skatten!

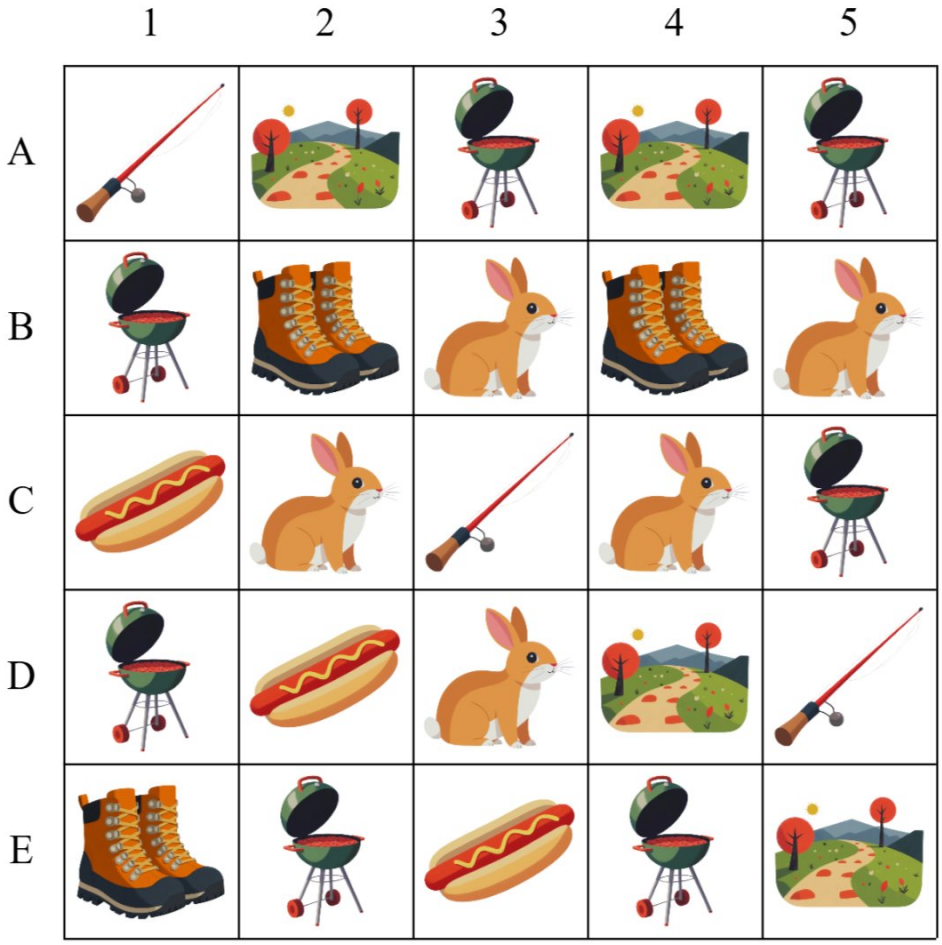

Start ved D3.
Flyt nordpå 3 felter.
Flyt vestpå 2 felter.
Flyt østpå 3 felter.
Flyt østpå 1 felt Hvor er skatten?

Made with LessonCraftStudio.com