Skattejagt

Følg sporene og find skatten!

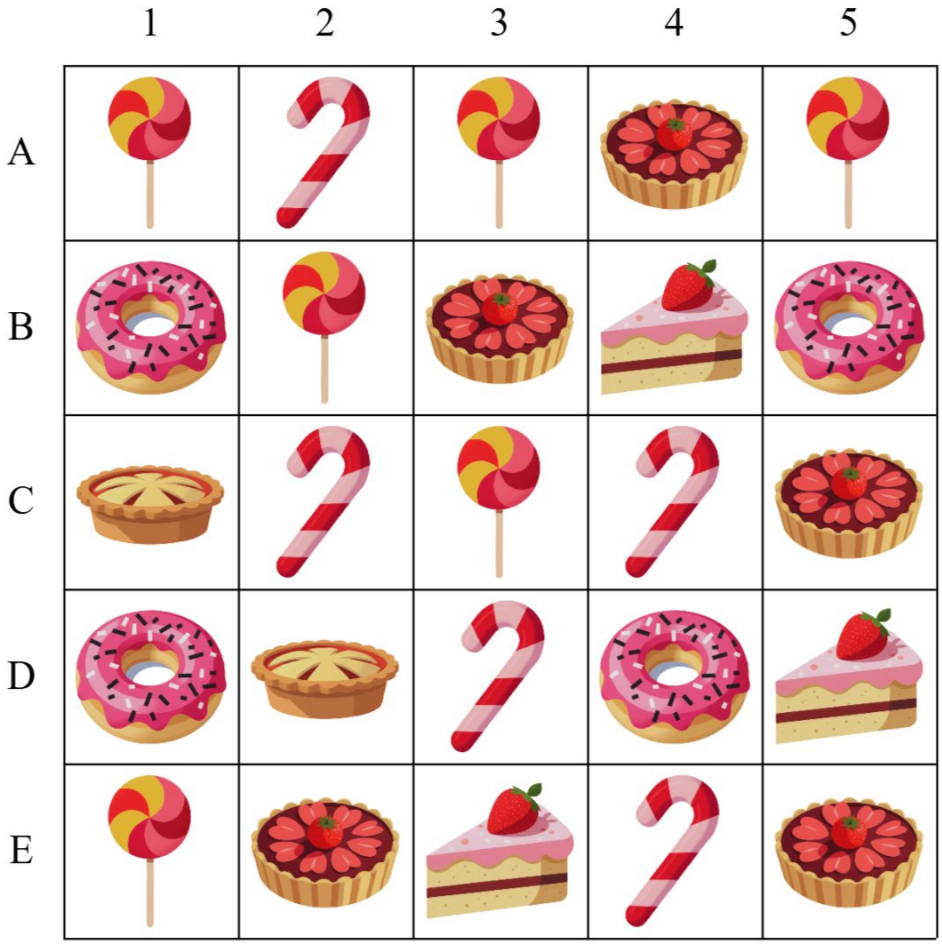

Start ved E1.
Flyt østpå 3 felter.
Flyt nordpå 3 felter.
Flyt vestpå 2 felter.
Flyt vestpå 1 felt Hvor er skatten?

Made with LessonCraftStudio.com