Skattejagt

Følg sporene og find skatten!

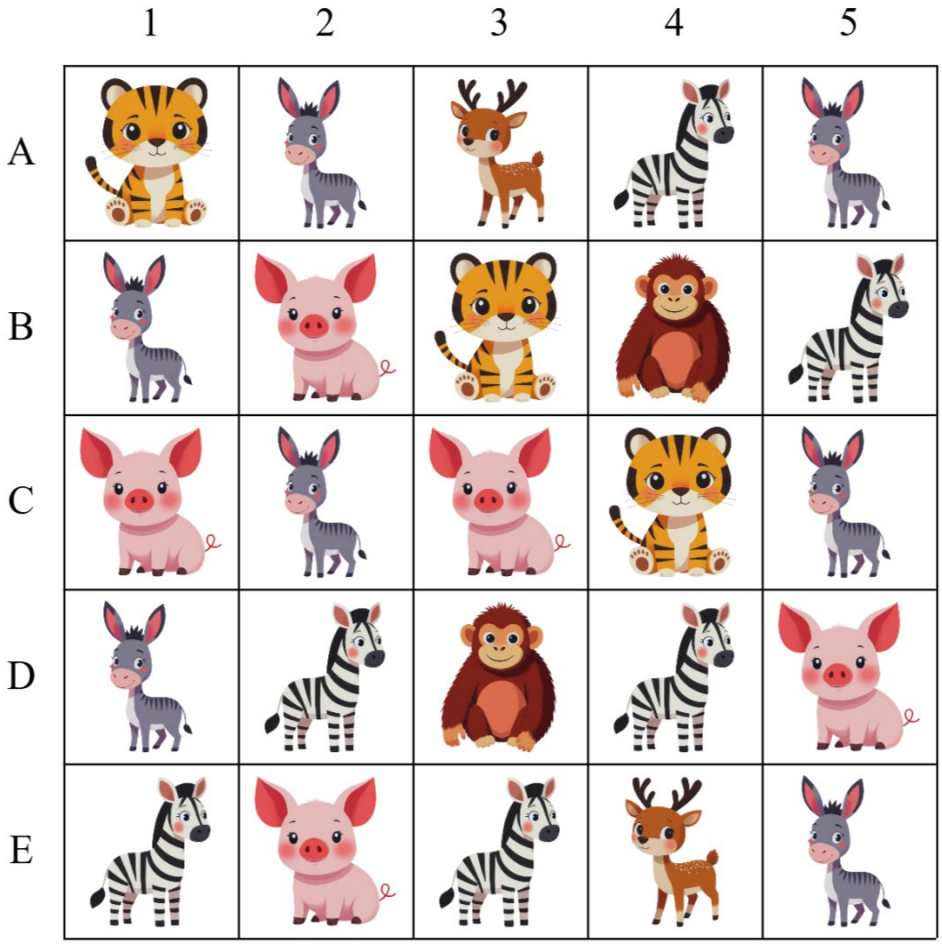

Start ved E3.
Flyt nordpå 3 felter.
Flyt sydpå 3 felter.
Flyt nordpå 2 felter.
Flyt sydpå 2 felter Hvor er skatten?

Made with LessonCraftStudio.com