Skattejagt

Følg sporene og find skatten!

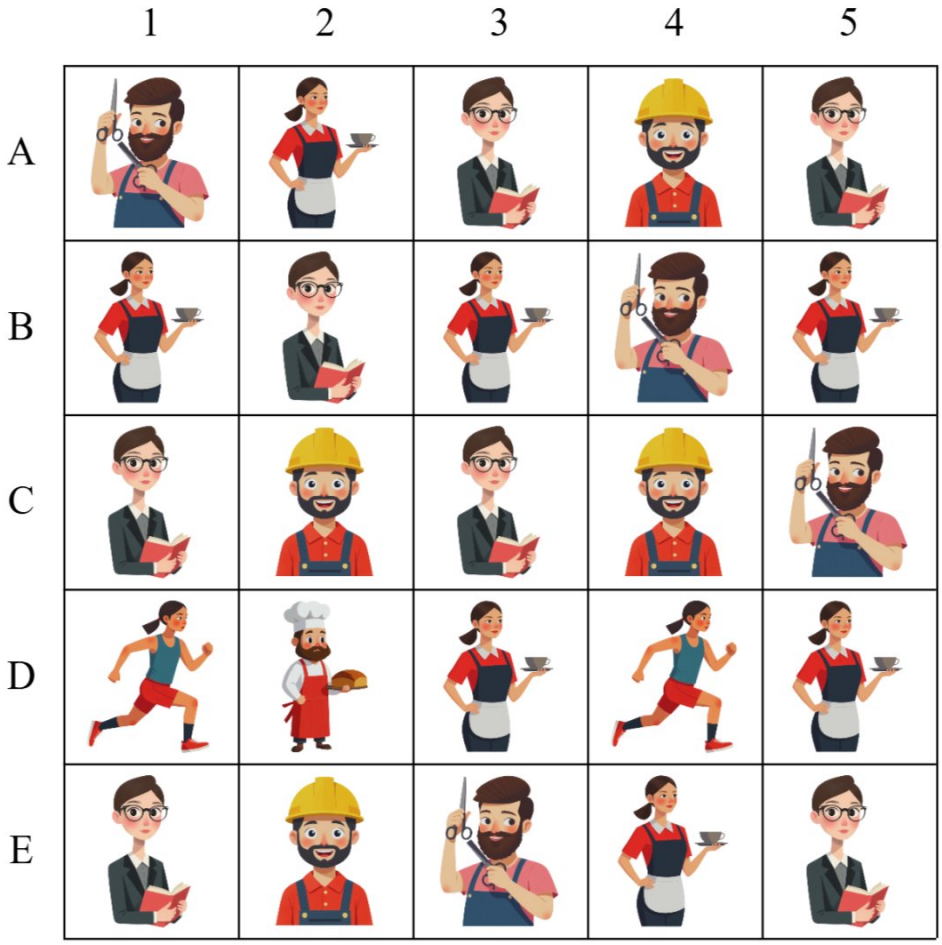

Start ved D4.
Flyt nordpå 3 felter.
Flyt østpå 1 felt.
Flyt vestpå 3 felter.
Flyt vestpå 1 felt Hvor er skatten?

Made with LessonCraftStudio.com