Skattejagt

Følg sporene og find skatten!

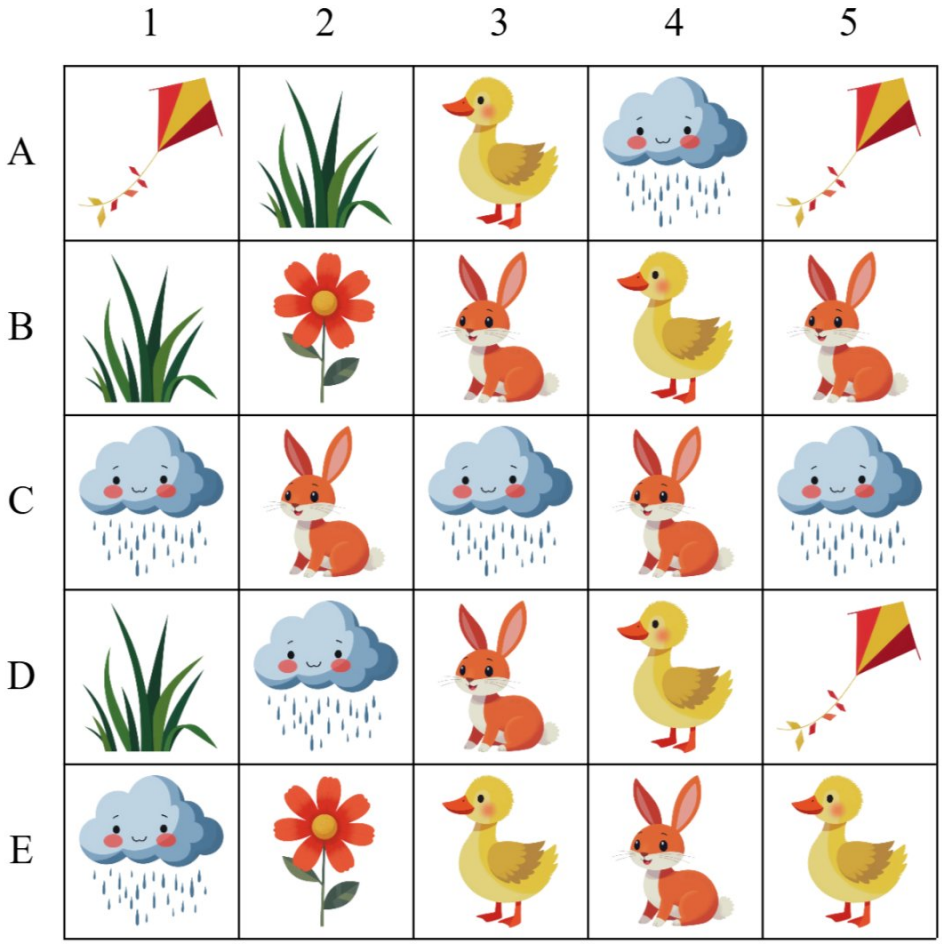

Start ved A1.
Flyt østpå 1 felt.
Flyt østpå 1 felt.
Flyt vestpå 2 felter.
Flyt sydpå 3 felter Hvor er skatten?

Made with LessonCraftStudio.com