Skattejagt

Følg sporene og find skatten!

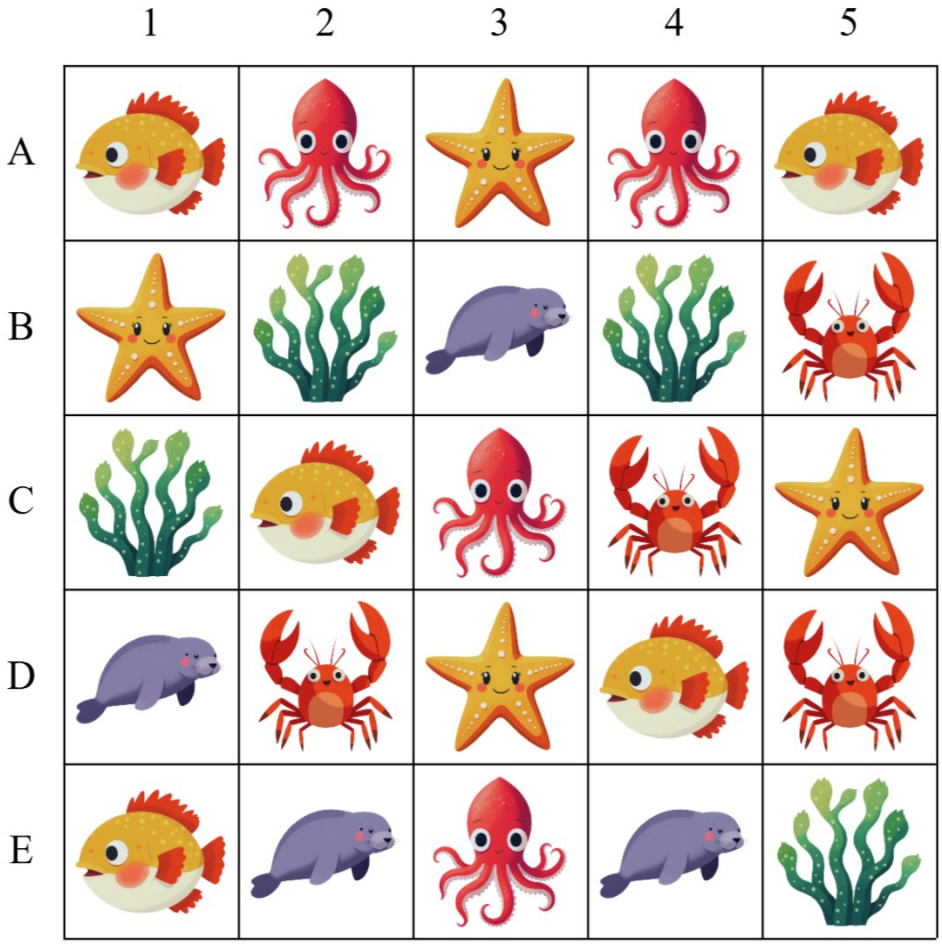

Start ved B4.
Flyt nordpå 1 felt.
Flyt vestpå 3 felter.
Flyt sydpå 3 felter.
Flyt sydpå 1 felt Hvor er skatten?

Made with LessonCraftStudio.com