Skattejagt

Følg sporene og find skatten!

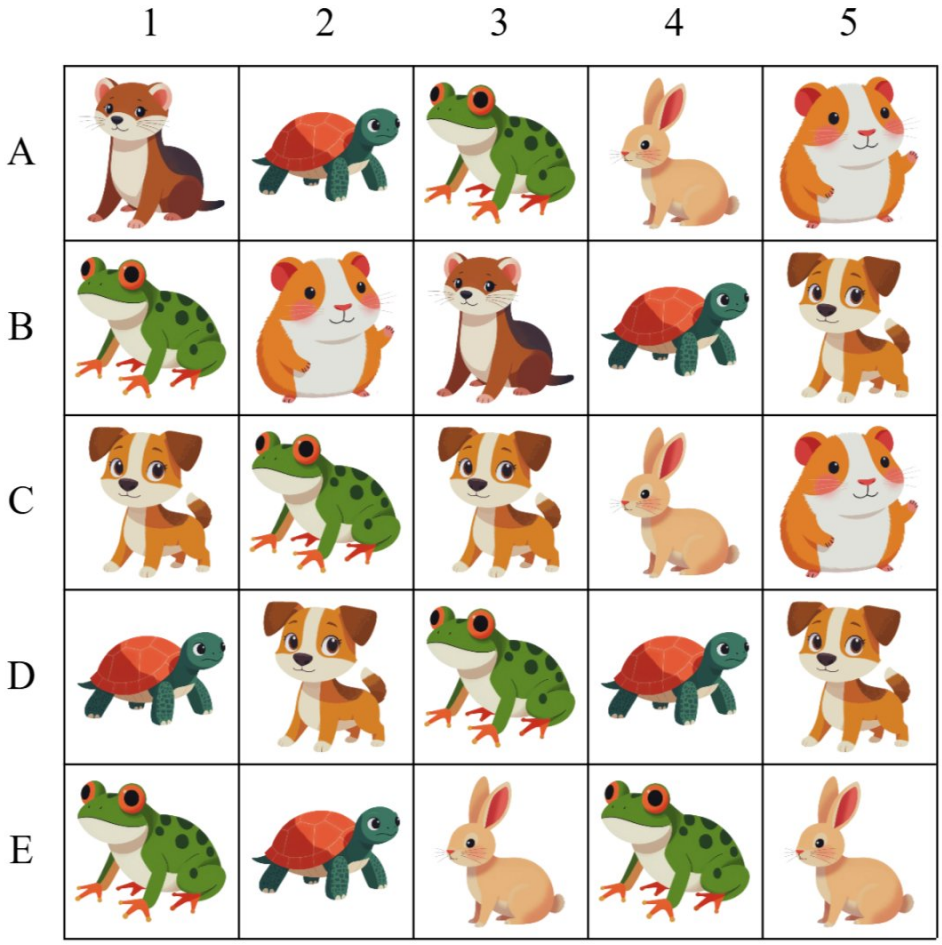

Start ved D2.
Flyt nordpå 3 felter.
Flyt sydpå 2 felter.
Flyt østpå 2 felter.
Flyt sydpå 1 felt Hvor er skatten?

Made with LessonCraftStudio.com