Skattejagt

Følg sporene og find skatten!

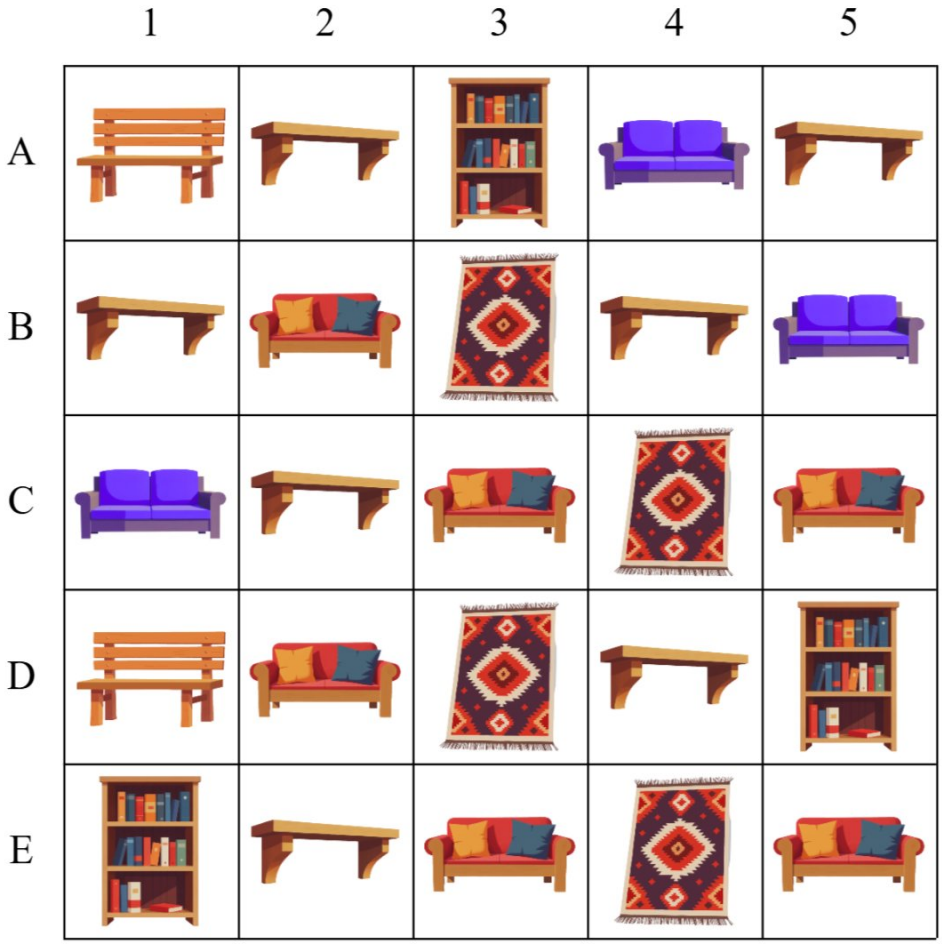

Start ved B4.
Flyt østpå 1 felt.
Flyt vestpå 3 felter.
Flyt østpå 1 felt.
Flyt sydpå 2 felter Hvor er skatten?

Made with LessonCraftStudio.com