# Skattejagt

## Følg sporene og find skatten!

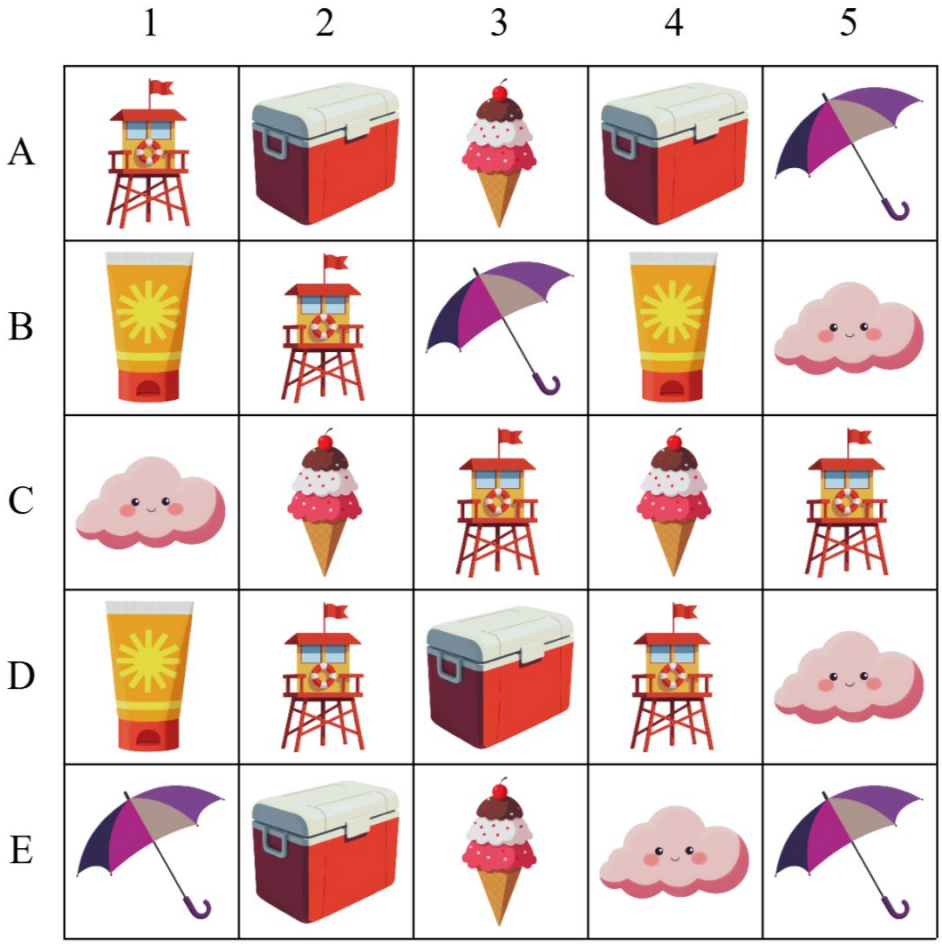

Start ved E4.
Flyt nordpå 1 felt.
Flyt vestpå 3 felter.
Flyt østpå 2 felter.
Flyt østpå 1 felt Hvor er skatten?

Made with LessonCraftStudio.com