Skattejagt

Følg sporene og find skatten!

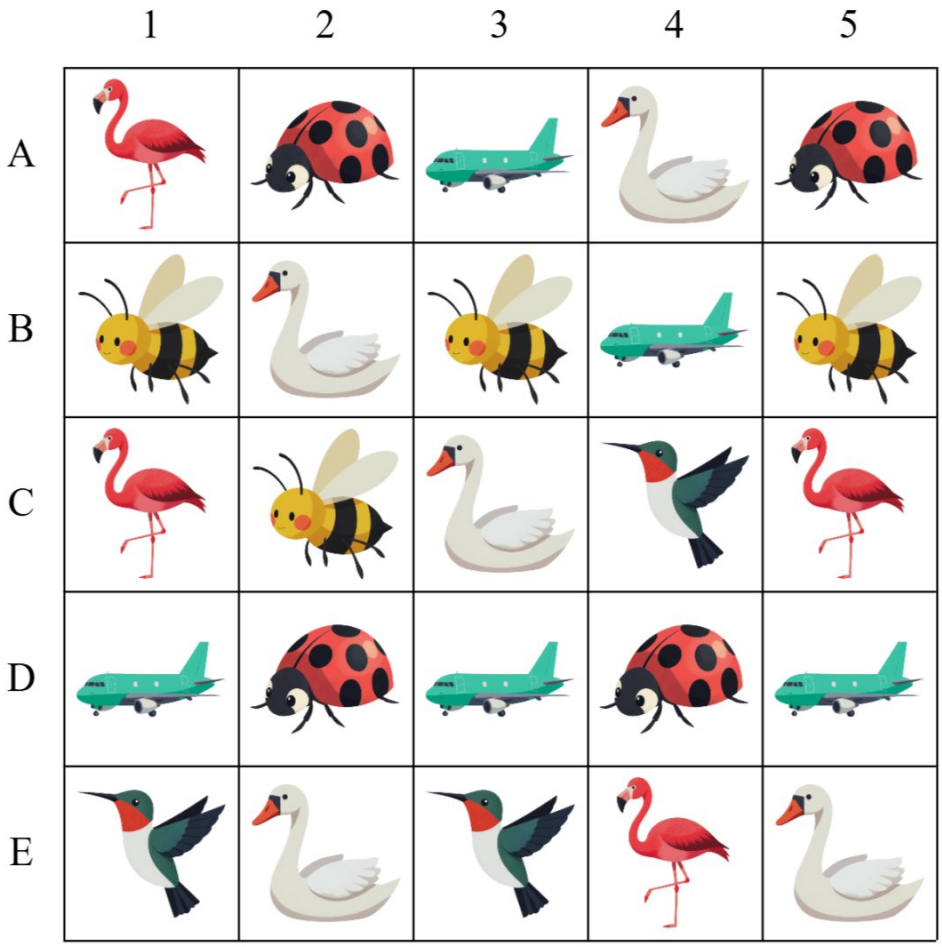

Start ved C1.
Flyt sydpå 1 felt.
Flyt nordpå 3 felter.
Flyt østpå 3 felter.
Flyt vestpå 3 felter Hvor er skatten?

Made with LessonCraftStudio.com