Skattejagt

Følg sporene og find skatten!

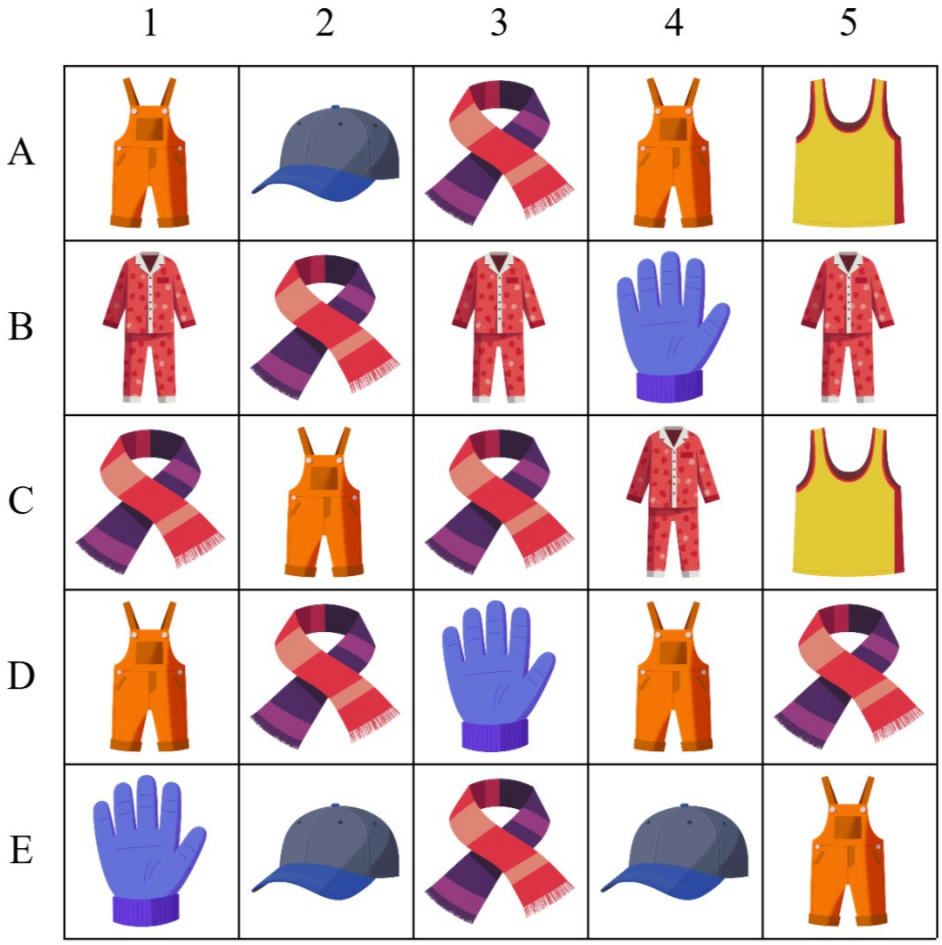

Start ved C1.
Flyt østpå 2 felter.
Flyt sydpå 2 felter.
Flyt vestpå 2 felter.
Flyt nordpå 2 felter Hvor er skatten?

Made with LessonCraftStudio.com