Skattejagt

Følg sporene og find skatten!

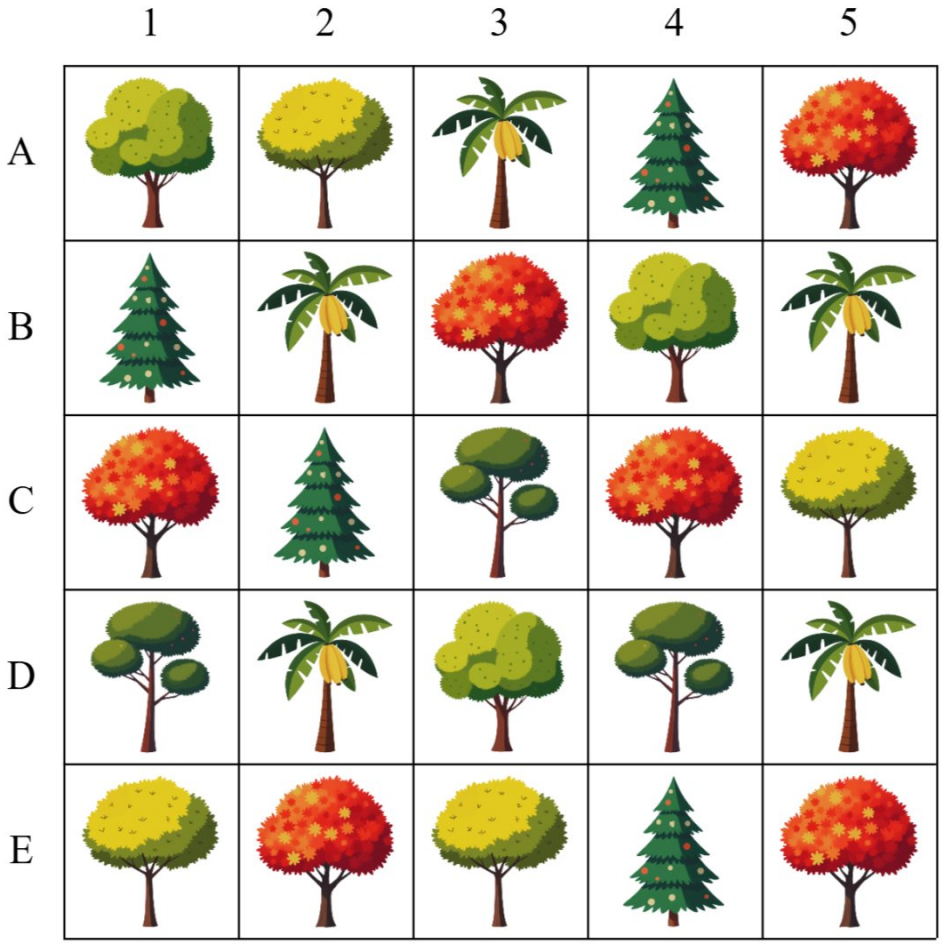

Start ved D1.
Flyt østpå 3 felter.
Flyt nordpå 3 felter.
Flyt sydpå 3 felter.
Flyt sydpå 1 felt Hvor er skatten?

Made with LessonCraftStudio.com