Skattejagt

Følg sporene og find skatten!

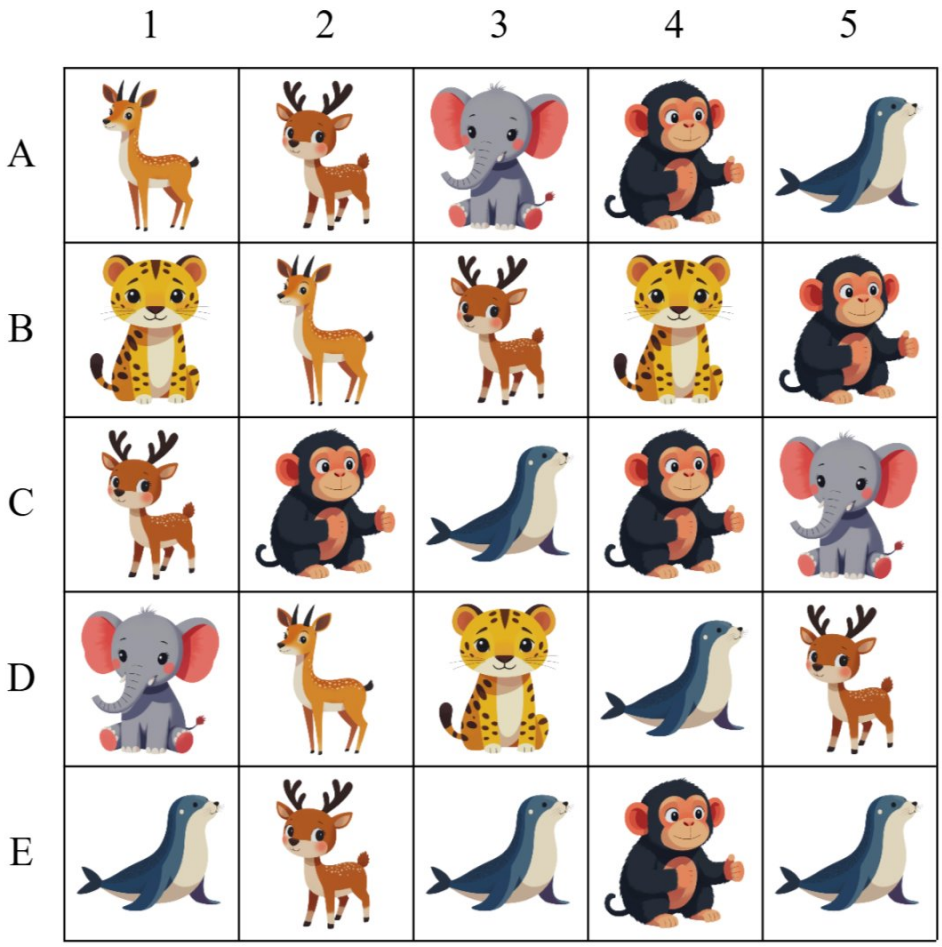

Start ved B1.
Flyt sydpå 1 felt.
Flyt nordpå 2 felter.
Flyt sydpå 3 felter.
Flyt østpå 2 felter Hvor er skatten?

Made with LessonCraftStudio.com