Tæl og indkreds

Navn: _____ Dato: _____

Tæl billederne i hver rude. Indkreds det rigtige tal.

1

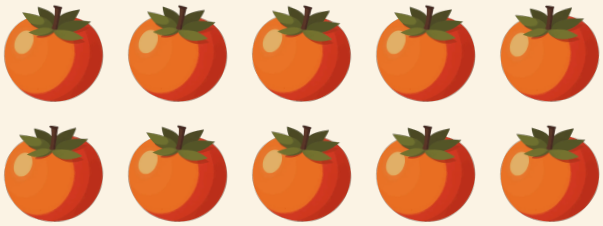

10 7 8

2

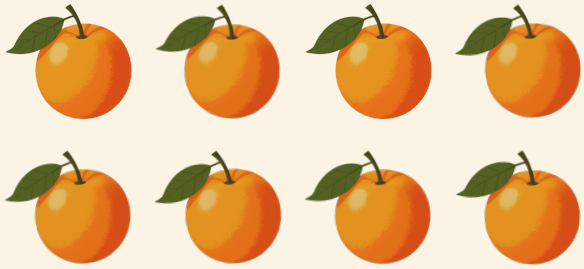

8 10 9

3

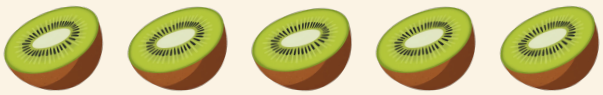

5 6 2

4

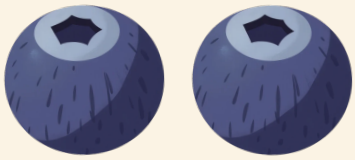

3 5 2

5

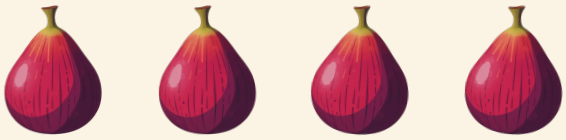

6 2 4

6

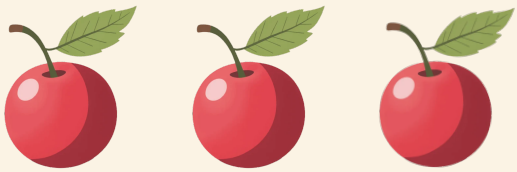

5 3 4