Gerade oder ungerade?

Name: _____ Datum: _____

Bilde Paare! Bleibt eins übrig, ist die Zahl ungerade.

1

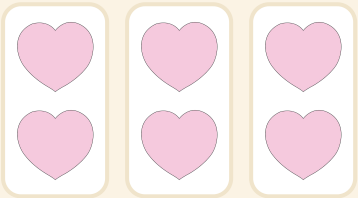

6 → ungerade gerade

2

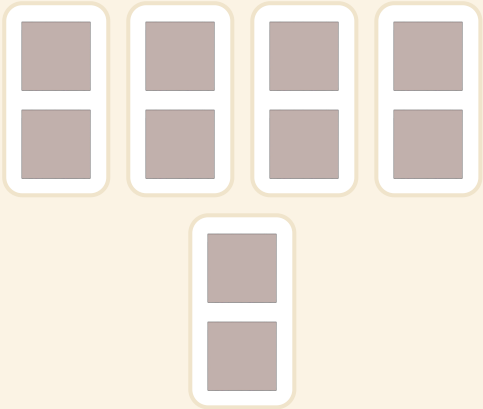

10 → ungerade gerade

3

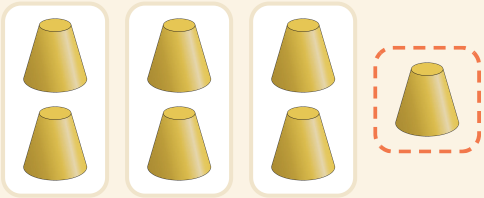

7 → ungerade gerade

4

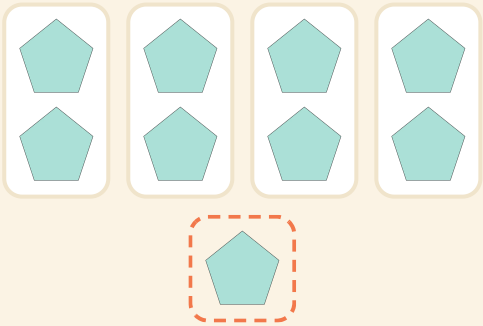

9 → ungerade gerade