Wie viele zusammen?

Name: _____ Datum: _____

Zähle beide Gruppen zusammen. Schreibe auf, wie viele es insgesamt sind.

1

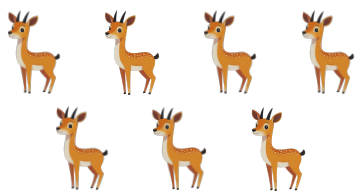

+

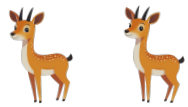

= ☐

2

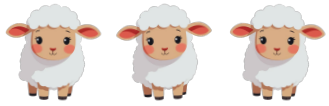

+

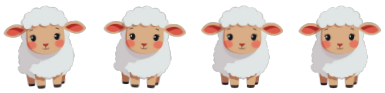

= ☐

3

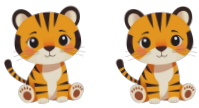

+

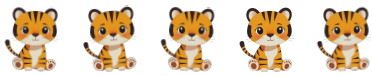

= ☐

4

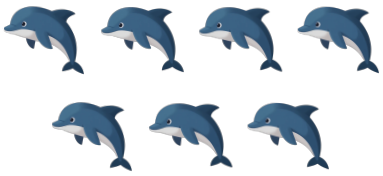

+

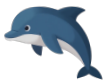

= ☐