Das Ganze finden

Name: _____ Datum: _____

Der kleine Streifen ist nur ein Teil. Kreise den Streifen ein, der das GANZE zeigt.

1

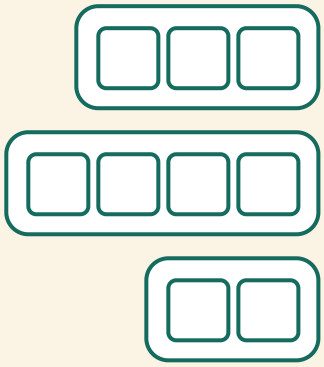

$\frac{1}{3}$

2

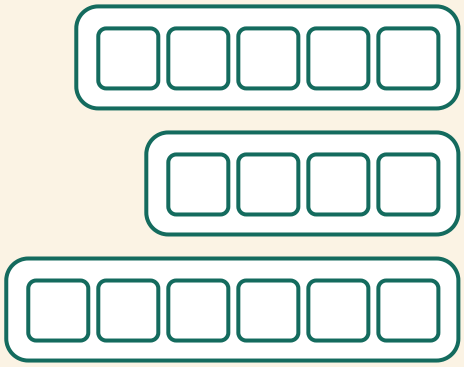

$\frac{1}{5}$

3

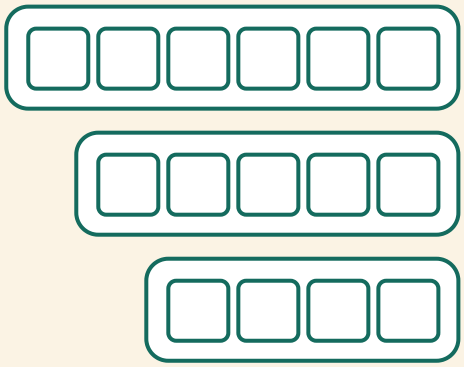

$\frac{1}{5}$