Größer, kleiner oder gleich?

Name: _____ Datum: _____

Vergleiche die beiden Gruppen. Kreise das richtige Zeichen ein.

1

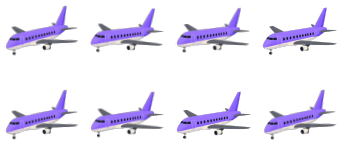

> = <

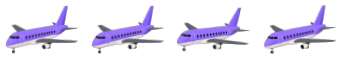

2

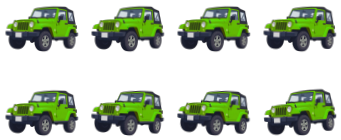

> = <

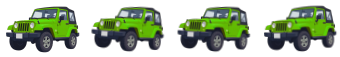

3

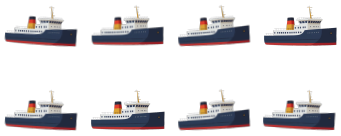

= < >

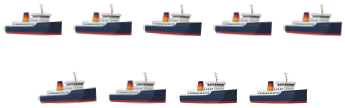

4

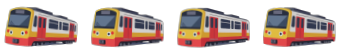

< = >

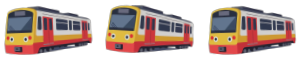