Bilder zusammenzählen

Name: _____ Datum: _____

Zähle beide Gruppen. Schreibe auf, wie viele es zusammen sind.

1

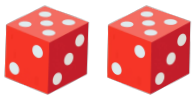 + 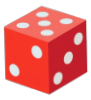 = ☐

2

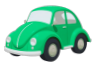 + 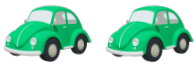 = ☐

3

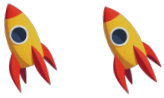 + 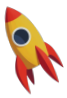 = ☐

4

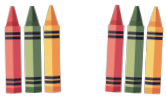 + 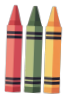 = ☐

5

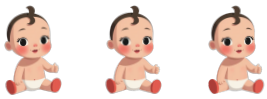 + 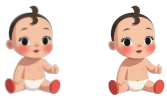 = ☐