Zehner und Einer

Name: _____ Datum: _____

Zähle die Zehner und Einer. Schreibe die Zahl auf.

1

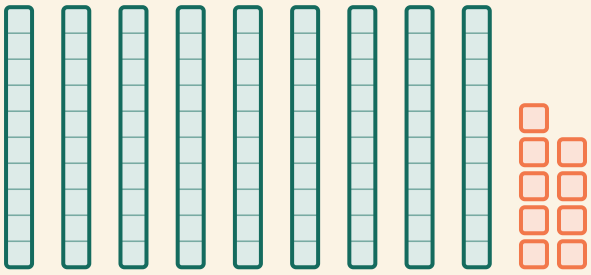

2

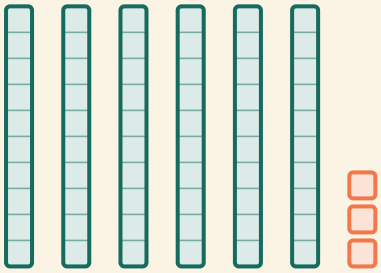

3

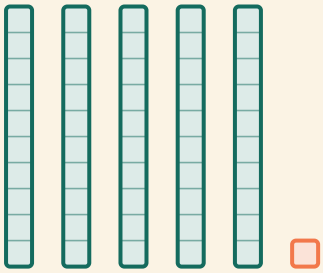

4

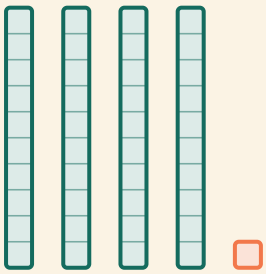