Ich sehe was

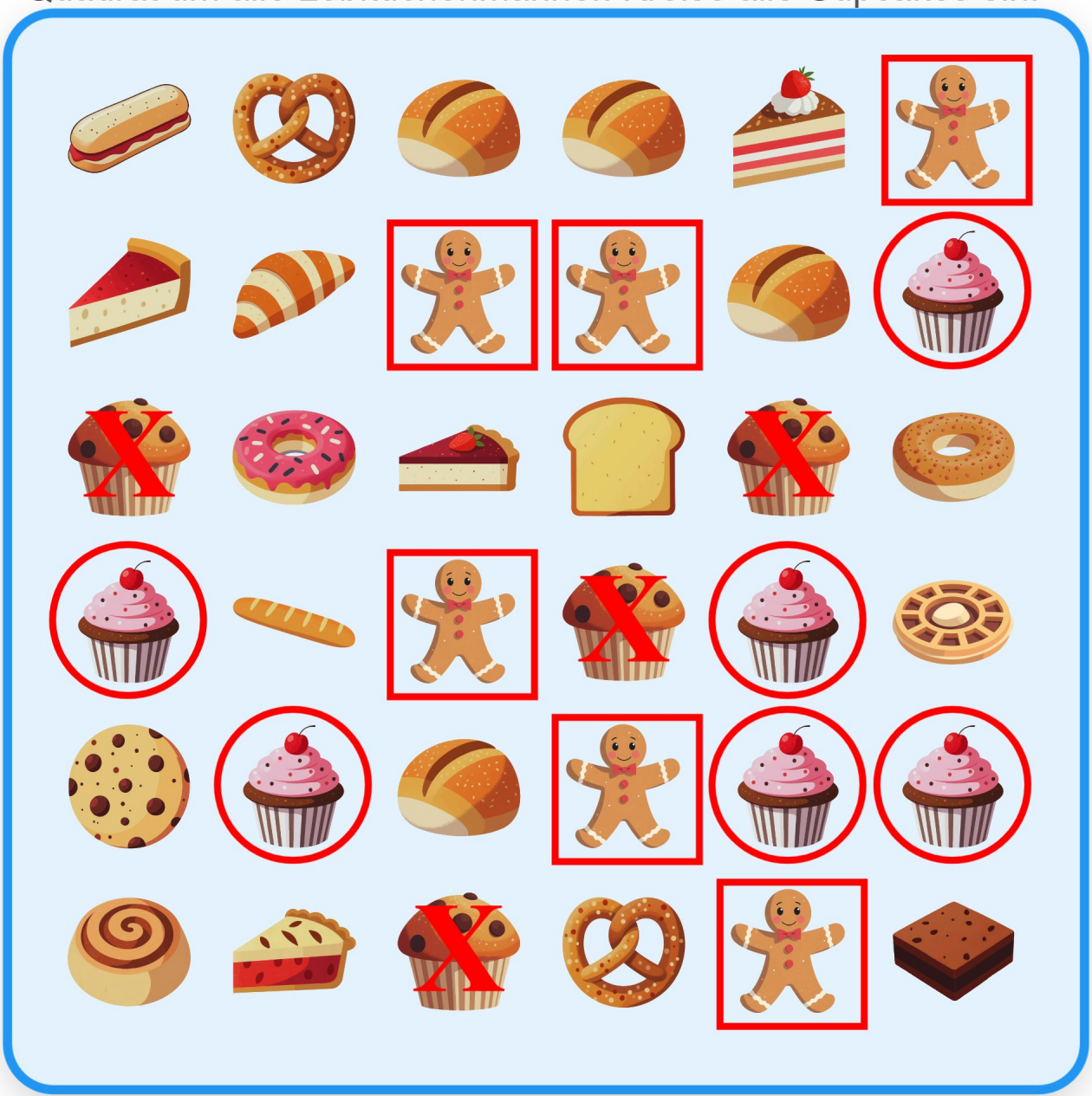

Streiche alle Muffins durch. Zähle alle Brötchen. Zeichne ein Quadrat um alle Lebkuchenmänner. Kreise alle Cupcakes ein.

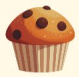 = 4 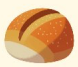 = 4 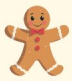 = 6 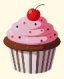 = 6

Made with LessonCraftStudio.com