Wie viel Zeit ist vergangen?

Name: _____ Datum: _____

Vergleiche die beiden Uhren. Schreibe auf, wie viele Stunden vergangen sind.

1

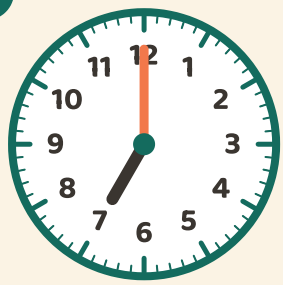

→

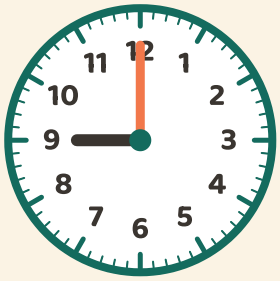

2

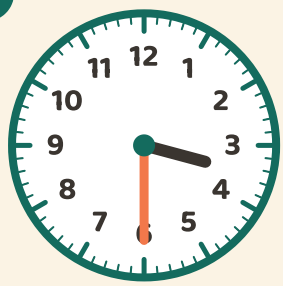

→

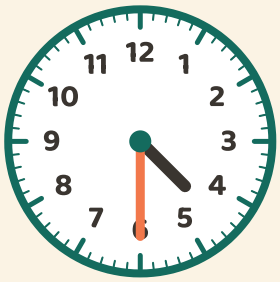

3

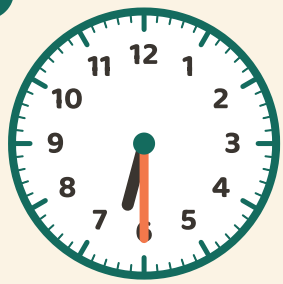

→

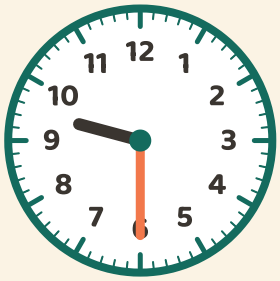

4

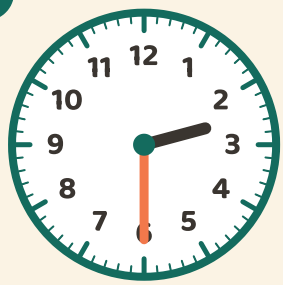

→

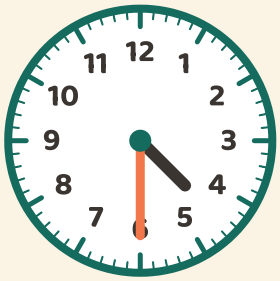