¿Cuánto tiempo pasó?

Nombre: _____ Fecha: _____

Compara los dos relojes. Escribe cuántas horas pasaron.

1

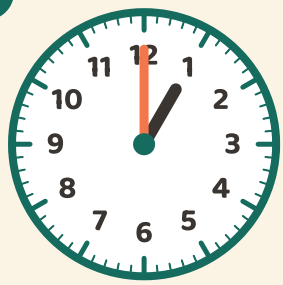

→

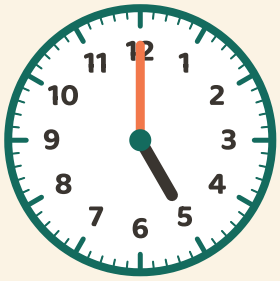

2

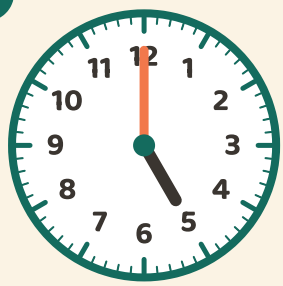

→

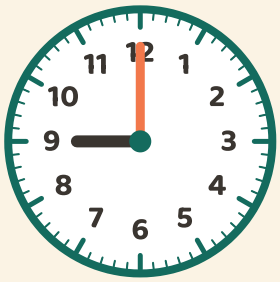

3

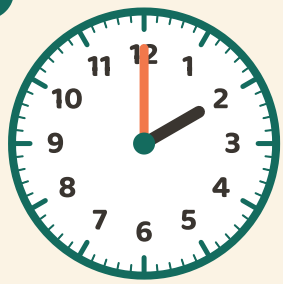

→

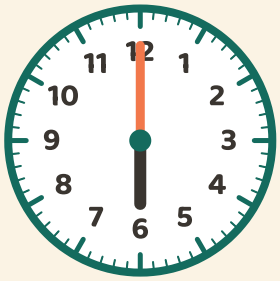

4

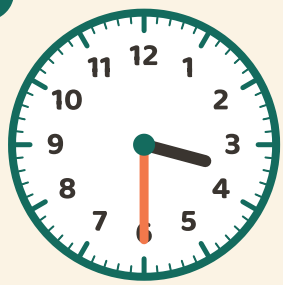

→

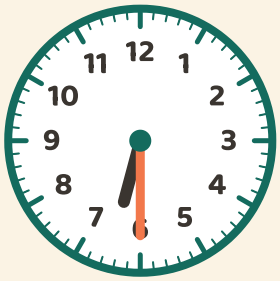