Veo Veo

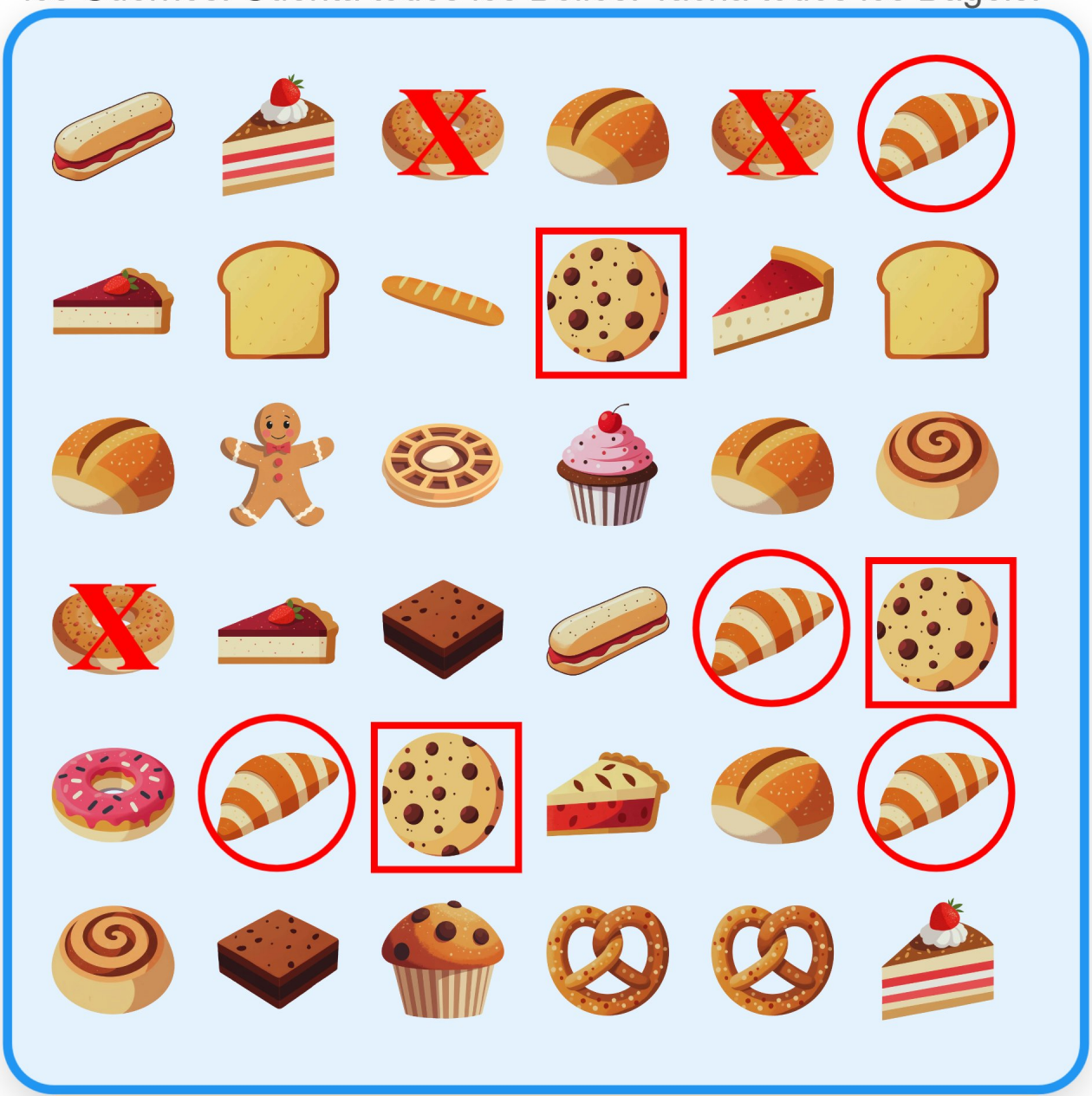

Pon un cuadrado alrededor de todas las Galletas. Circula todos los Cuernos. Cuenta todos los Bollos. Tacha todos los Bagels.

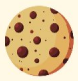 = 3 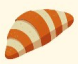 = 4 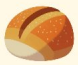 = 4 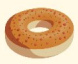 = 3

Made with LessonCraftStudio.com