¿Mayor, menor o igual?

Nombre: _____ Fecha: _____

Compara los dos grupos. Rodea el símbolo correcto.

1

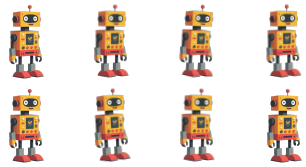

> = <

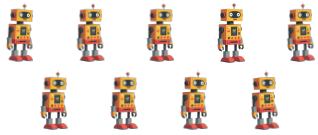

2

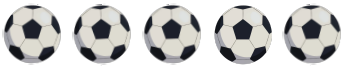

> < =

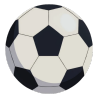

3

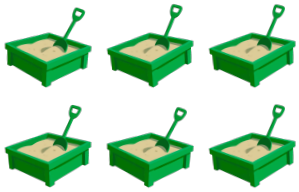

< = >

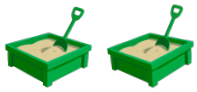

4

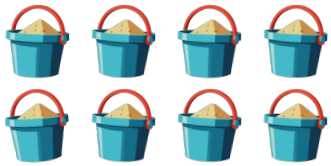

> = <

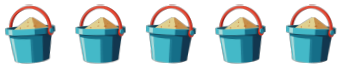