# ¿Mayor, menor o igual?

Nombre: _____ Fecha: _____

Compara los dos grupos. Rodea el símbolo correcto.

**1**

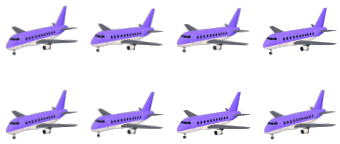

> = <

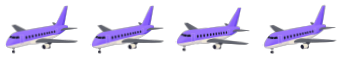

**2**

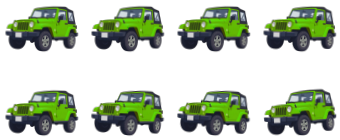

> = <

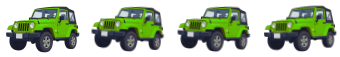

**3**

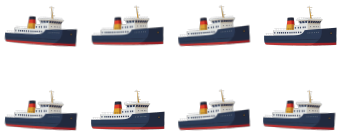

= < >

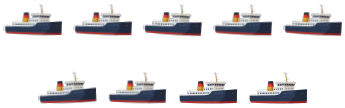

**4**

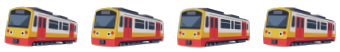

< = >

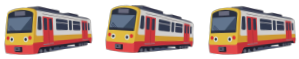