Tercios y cuartos

Nombre: _____ Fecha: _____

Colorea la fracción de cada figura.

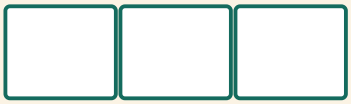

1

$\frac{2}{3}$ →

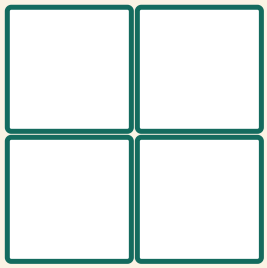

2

$\frac{2}{4}$ →

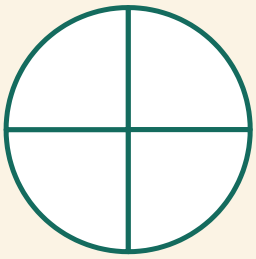

3

$\frac{1}{4}$ →

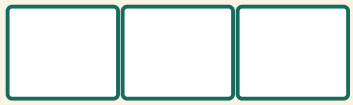

4

$\frac{1}{3}$ →