Nombra la fracción

Nombre: _____ Fecha: _____

Escribe la fracción que muestran las partes sombreadas.

1

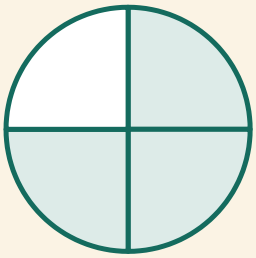

2

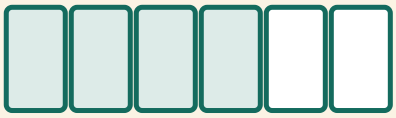

3

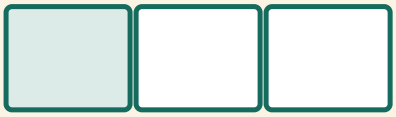

4

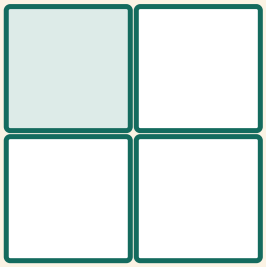