# Parejas iguales

Nombre: _____ Fecha: _____

Une con una línea cada dibujo a su fracción.

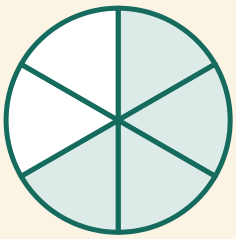

$\frac{1}{2}$

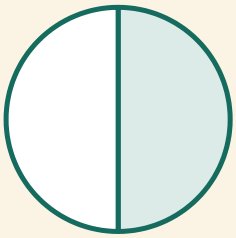

$\frac{4}{6}$

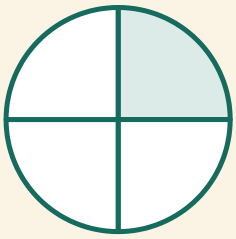

$\frac{1}{3}$

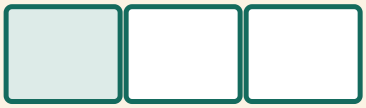

$\frac{1}{4}$