Sombrea la fracción

Nombre: _____ Fecha: _____

Colorea el número de partes correcto para mostrar cada fracción.

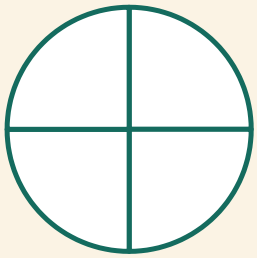

1

$\frac{2}{4}$ →

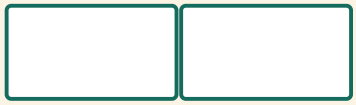

2

$\frac{1}{2}$ →

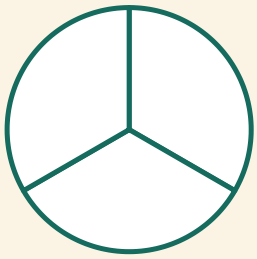

3

$\frac{1}{3}$ →

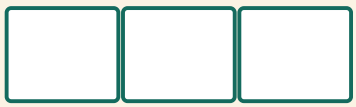

4

$\frac{2}{3}$ →