Reparte el conjunto

Nombre: _____ Fecha: _____

Rodea la fracción de los dibujos. Escribe cuántos son.

1

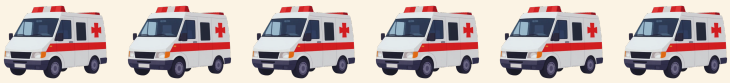

$\frac{1}{3}$

2

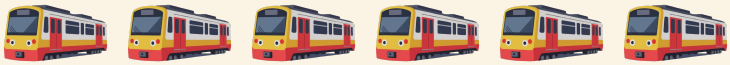

$\frac{1}{3}$

3

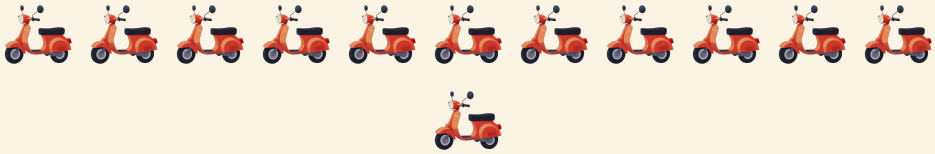

$\frac{1}{4}$

4

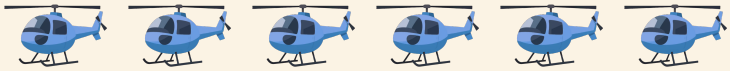

$\frac{1}{2}$