Halla el dibujo simétrico

Nombre: _____ Fecha: _____

Rodea el dibujo que es igual de los dos lados.

1

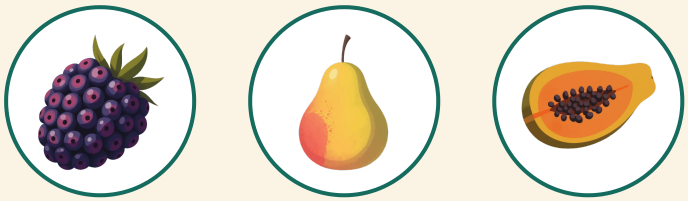

2

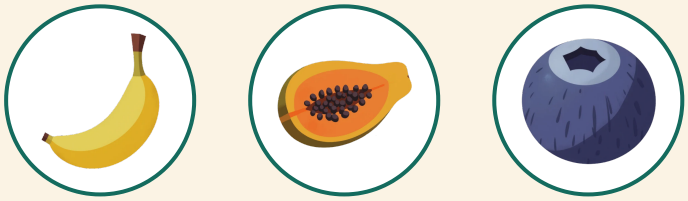

3

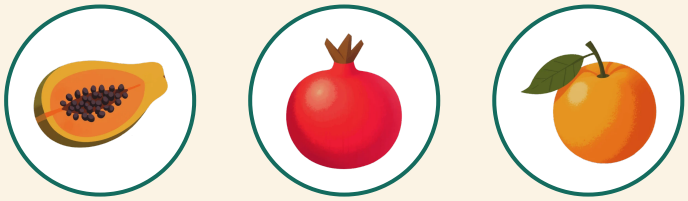

4

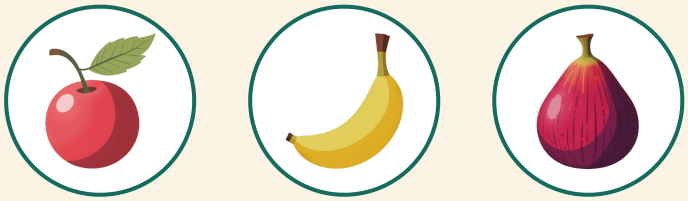