¿Cuántos ejes de simetría?

Nombre: _____ Fecha: _____

Escribe cuántos ejes de simetría tiene cada figura.

1

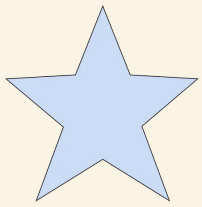

2

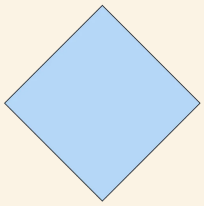

3

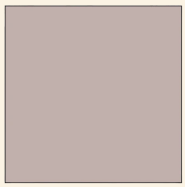

4

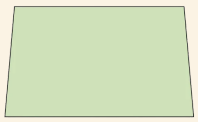

5

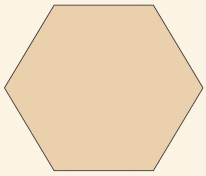

6

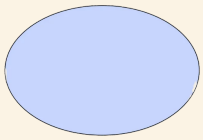