Cuenta los lados

Nombre: _____ Fecha: _____

Cuenta los lados de cada figura. Escribe el número.

1

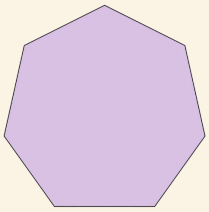

2

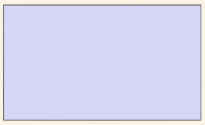

3

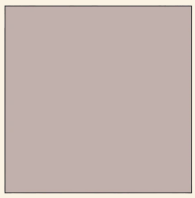

4

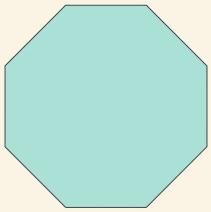

5

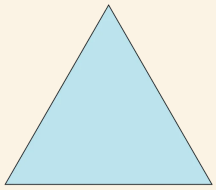

6

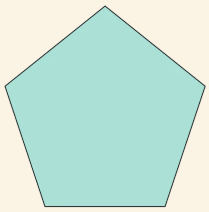