Torres de cubos

Nombre: _____ Fecha: _____

Cuenta todos los cubos de cada torre. Escribe el total.

1

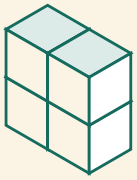

2

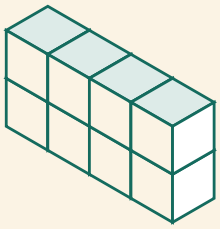

3

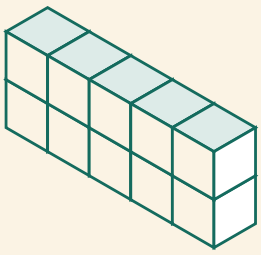

4

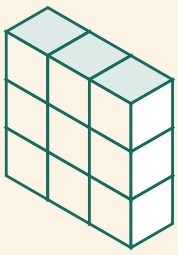