De corto a largo

Nombre: _____ Fecha: _____

Mide cada objeto con sus cuadros. Numéralos del 1 (más corto) al 3 (más largo).

1

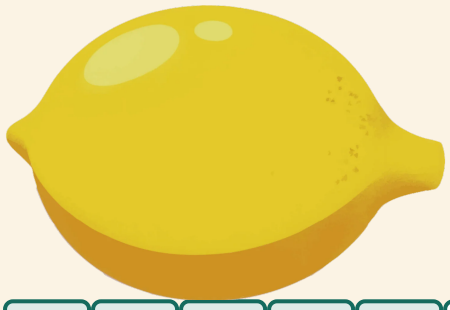

2

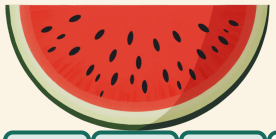

3

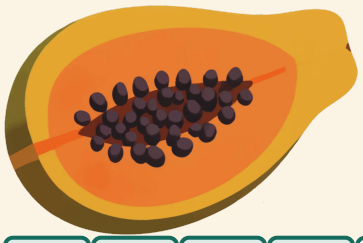