Reparte por igual

Nombre: _____ Fecha: _____

Reparte el montón por igual en los cestos. Escribe cuántos toca a cada uno.

1

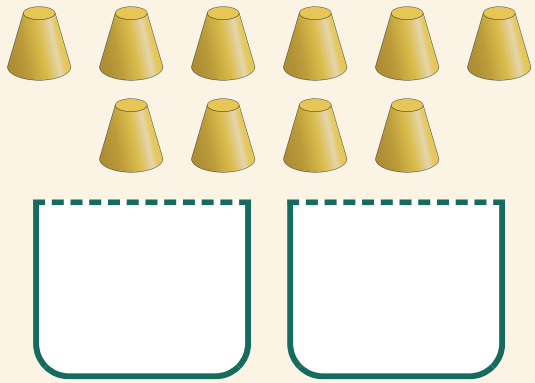

10 ÷ 2 = ☐

2

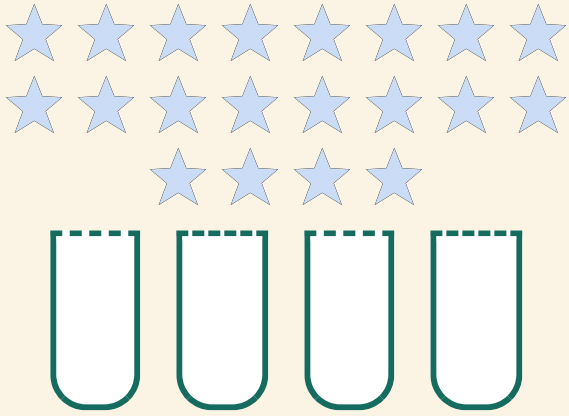

20 ÷ 4 = ☐

3

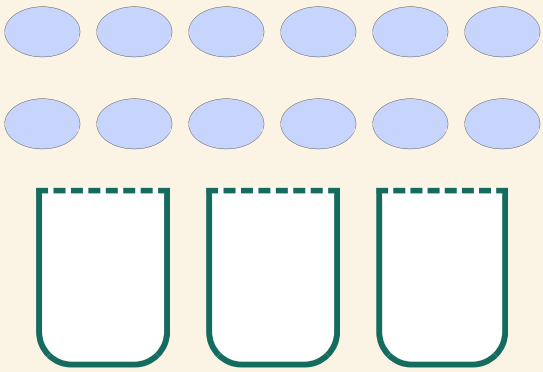

12 ÷ 3 = ☐

4

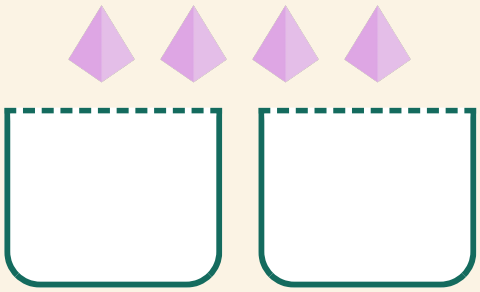

4 ÷ 2 = ☐